Test-1

21 T & 22 T

SSC PUBLIC EXAMINATIONS : JULY, 2020
District Common Examination Board, KADAPA, YSR DIST.

07-06-2020

SOCIAL STUDIES PAPER I & II
(TELUGU MEDIUM)

Time : 3.15 Hrs. Max. Marks : 100

Instructions

1. జవాబులు రాయడానికి కేటాయించబడిన మూడుగంటల సమయమునకు ఆదనంగా ప్రశ్నపత్రం చదువుకోవడానికి 15 నిమిషాల సమయం ఇవ్వబడినది.
2. అన్ని జవాబులను విడిగా ఇచ్చిన జవాబుల పుస్తకమునందే రాయవలెను.
3. ప్రశ్నపత్రము నందు నాలుగు విభాగములు ఉన్నాయి.
4. నాలుగో విభాగమునందు అంతర్గత ఎంపిక (ఇంటర్నల్ ఛాయిస్) కు అవకాశము ఉంది.

SECTION - I

Note : 1. ఈ విభాగం నందు ఏదైనా ప్రశ్నకు ఒకటి కంటే ఎక్కువమార్లు జవాబులు రాసినట్లయితే మొదటగారాసిన జవాబు మాత్రమే పరిగణనలోకి తీసుకోబడుతుంది.
2. అన్ని ప్రశ్నలకు జవాబులు రాయండి.
3. ప్రతి ప్రశ్నకు 1 మార్కు. **12 x 1 = 12**

1. "ప్రచ్ఛన్న నిరుద్యోగిత వ్యవసాయరంగంలో ఒక సాధారణ విషయం."

   ప్రశ్న : ప్రచ్ఛన్న నిరుద్యోగుల ఉపాంత ఉత్పాదకత ఎంత ?

2.

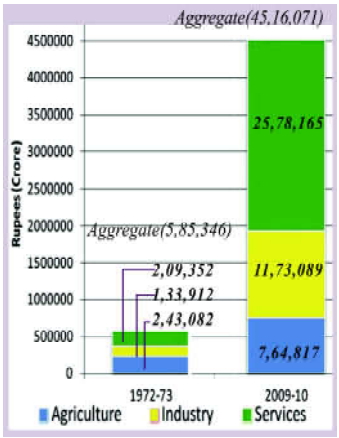

1972-73 లో జిడిపి కి ఎక్కువగా తోడ్పడిన రంగమేది?

3.

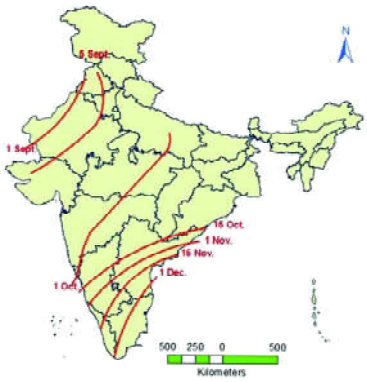

క్రింది వానిని జతపరుచుము.

ఎ) ఇన్ఫోసిస్	i) మందులు
బి) రాన్ బాక్సి	ii) సాంకేతిక పరిజ్ఞానం
సి) టాటా మోటార్స్	iii) వాహనాలు

4. ప్రక్క పటం మనకు ఏమి తెలియచేస్తున్నది?

5. "ఒక వేళ మేము అడవి మీద హక్కులు కోల్పోతే మాకు కేవలము మిగిలేది పార, పలుగు మాత్రమే."

   ప్రశ్న: దీనిని ఎవరు చెప్పారు?

6.

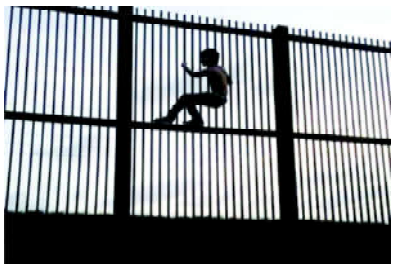

ప్రక్కనున్న చిత్రం ఏమి తెలుపుతున్నది ?

7. క్రింది జతలలో అసంపూర్తిగా ఉన్నదానిని పూరింపుము.

i) 1929–ఆర్థిక మాంధ్యం	ii) 1911–

8. క్రింది దేశాల్ని తూర్పు నుండి పడమరకు అమర్చండి.

ఎ) నైజీరియా బి) జపాన్ సి) చైనా డి. న్యూజిలాండ్

9. క్రింది వానిలో సరియైన వాక్యాన్ని కనుగొనుము.

i) నేపాల్‌లో 1959లో మొదటిసారి ఎన్నికలు జరిగాయి.

ii) 1959లో నేపాల్ రాజు జ్ఞానేంద్ర.

10. INA ను విస్తరించుము.

11. 'గరీభీ హటావో" నినాదాన్ని ఇచ్చిందెవరు?

12. క్రింది వాటిలో వేరుగా ఉన్న దానిని గుర్తించండి ?

పోలెండ్, హంగేరీ, తూర్పు జర్మనీ, స్పెయిన్

SECTION - II

8 x 2 = 16

గమనిక: 1. అన్ని ప్రశ్నలకు సమాధానాలు వ్రాయండి.

2. ప్రతి ప్రశ్నకు 2 మార్కులు.

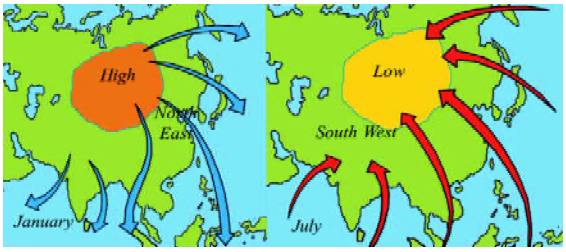

13. క్రింది ప్రశ్నలకు ఇచ్చిన పటం ఆధారంగా జవాబులు రాయండి.

i) అల్ప పీడనం ఏర్పడుటకు ప్రధాన కారణం ఏమిటి ?

ii) అధిక పీడనం ఏర్పడుటకు ప్రధాన కారణం ఏమిటి ?

14. మీ ప్రాంతంలోని ప్రధాన వ్యవసాయేతర పనులు ఏమిటి?

15. కరువు నివారణకు రెండు నినాదాలు రాయండి.

16. ప్రభుత్వ పాఠశాలల్లో జగనన్న గోరుముద్ద పెట్టడానికి గల మూడు కారణాలేమిటి ?

17. అమెరికా అంతటి బలమైన దేశాన్ని వియత్నాం వంటి చిన్న దేశం ఎలా ఎదిరించగలిగింది?

18. చైనాలోని మే 4 సంఘటనను వివరించండి ?

19. 1956 తరువాత ఆంధ్రప్రదేశ్‌లో పనిచేసిన నలుగురు ముఖ్యమంత్రుల పేర్లు రాయండి.

20. సమాచార హక్కు చట్టం ప్రజాస్వామ్యానికి ఉన్న అసలైన స్ఫూర్తిని తెలియచేస్తుంది. దీనిని మీరు ఎలా సమర్థిస్తారు?

SECTION - III

గమనిక: 1. అన్ని ప్రశ్నలకు సమాధానాలు వ్రాయండి.

2. ప్రతి ప్రశ్నకు 4 మార్కులు. **8 x 4 = 32**

21. హిమాలయములు ప్రస్తుతం ఉన్న స్థానంలో లేకపోతే భారత ఉపఖండ శీతోష్ణస్థితులు ఎలా ఉండేవి ?

22. అబ్బాయిలతో పోలిస్తే అమ్మాయిల చదువుకు తల్లిదండ్రులు తక్కువ ప్రాధాన్యత ఎందుకు ఇస్తారు ?

23.

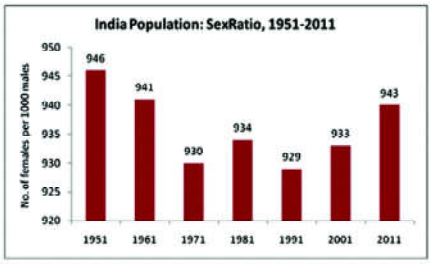

ఈ క్రింది గ్రాఫ్‌ను పరిశీలించి, ఇచ్చిన ప్రశ్నలకు జవాబులు రాయండి.

i). 1951వ సంవత్సరంలో ప్రతి 1000 మంది పురుషులకు ఎంత మంది స్త్రీలు ఉన్నారు ?

ii). ఏ సంవత్సరంలో అతి తక్కువ స్త్రీ, పురుష నిష్పత్తి నమోదయింది ?

iii). ఏ సంవత్సరంలో అతి ఎక్కువ స్త్రీ, పురుష నిష్పత్తి నమోదయింది ?

iv). 1951-2011 మధ్యకాలంలో స్త్రీ, పురుష నిష్పత్తి ఎలా ఉంది ?

24. మీ ప్రాంతంలో పట్టణీకరణ వల్ల ఎదురవుతున్న సమస్యలను తెలపండి ?

25.

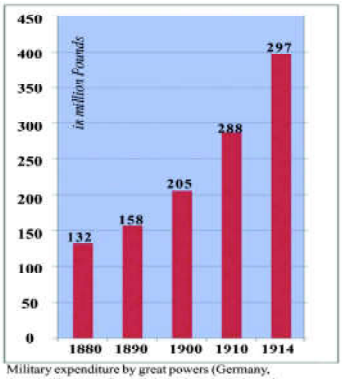

క్రింద తెలిపిన అగ్రదేశాల ఆయుధాల వ్యవయానికి సంబంధించిన దిమ్మె చిత్రాన్ని పరిశీలించి ఇచ్చిన ప్రశ్నలకు సమాధానాలు రాయండి?

Military expenditure by great powers (Germany, Austria-Hungary, Great Britain, Russia, Italy and France 1880-1914 (source The Times Atlas of World History, London 1978)

i). ప్రక్క దిమ్మె చిత్రంలో నీవు ఏమీ పరిశీలించావు ?

ii). 1914 లో ఎన్ని మిలియన్ పౌండ్లు ఆయుధాలపై ఖర్చు చేశారు ?

iii). 1880 - 1914 మధ్య అగ్రరాజ్యలు ఆయుధాలపై ఖర్చు చేసిన పౌండ్లలో తేడా ఎంత?

iv). గత 30 సం॥ లలో అగ్ర దేశాల సైనిక ఖర్చులో వచ్చిన మార్పు ఏమిటి ?

26.

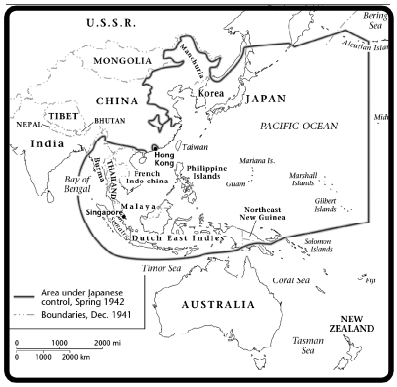

ప్రక్క పటం పరిశీలించి ఈ క్రింది ప్రశ్నలకు సమాధానాలు వ్రాయుము.

i). జపాన్‌చే ఆక్రమించబడిన భారతదేశం యొక్క పొరుగుదేశం ఏది?

ii). జపాన్ నియంత్రణలో అధిక భాగం ఏ మహాసముద్రంలో భాగంగా ఉంది?

iii). జపాన్ నియంత్రణలో వున్న చైనా ప్రాంతం ఏది?

iv). క్రీ.శ. 1942 లో జపాన్ మంగోలియా పై నియంత్రణ కలిగి వుందా?

27. భారతదేశ విభజనకుదారి తీసిన వివిధ కారణాల జాబితాను తయారు చేయండి.

28. **ఇచ్చిన దత్తాంశాన్ని చదివి ప్రశ్నలకు సమాధానాలు రాయండి.**

అధికారంలో ఉన్న పార్టీలు (నేషనల్ ఫ్రంట్ 1989-90)	అధికారంలో ఉన్న పార్టీలు (యునైటెడ్ ఫ్రంట్ 1996-98)	అధికారంలో ఉన్న పార్టీలు (నేషనల్ డెమోక్రటిక్ అలయెన్స్ 1998-2004)
జెడి, డియంకె, ఎజిపి, టిడిపి, జమ్ము & కాశ్మీర్ నేషనల్ కాన్ఫరెన్స్ (జెకెయన్‌సి)	జెకెయన్‌సి, టిడిపి, టిఎంసి, సిపిఐ, ఎజిపి, డియంకె, యంజిపి, సమాజ్‌వాది	జెడియు, యస్ఎడి, ఎఐఎడిఎంకె, జెకెయన్‌సి, తృణమూల్ కాంగ్రెస్ పార్టీ, బిజు జనతా దళ్, శివసేన
మద్దతునిచ్చిన పార్టీలు సిపిఎం, సిపిఐ, బిజెపి	మద్దతునిచ్చిన పార్టీలు సిపిఎం	మద్దతునిచ్చిన పార్టీలు టిడిపి

ఎ. నేషనల్ ఫ్రంట్, యునైటెడ్ ఫ్రంట్ ప్రభుత్వాలలో అధికారంలో ఉండి ప్రభుత్వానికి బయటనుండి మద్దతు ఇచ్చిన పార్టీలు ఏవి ?

బి. మూడు ప్రభుత్వాలలోను అధికారంలో కొనసాగిన పార్టీ ఏది ?

సి. 1996లో ఏ కూటమి సంకీర్ణ ప్రభుత్వాన్ని ఏర్పాటు చేసినది?

డి. పై పట్టికలో సంకీర్ణ ప్రభుత్వాలు ఏర్పాటు చేసిన కూటములు ఏవి ?

SECTION - IV

గమనిక: 1. అన్ని ప్రశ్నలకు సమాధానాలు వ్రాయండి.
2. ప్రతి ప్రశ్నకు 8 మార్కులు. **5 x 8 = 40**

29. **భారతదేశ శీతోష్ణస్థితిని ప్రభావితం చేసే అంశాలను వివరించండి.**

లేదా

జలసింధి గ్రామ ప్రజలు తమ ఊరినుంచి తరలి వెళ్ళడానికి ఎందుకు తిరస్కరించారు?

30. వలస వెళ్లిన వాళ్లు ఆ ప్రాంతంలో సమస్యలు సృష్టిస్తారా/ సమస్యలకు కారణం అవుతారా? దీనిపై వ్యాఖ్యానించండి.

లేదా

"ప్రపంచీకరణ ప్రభావం ఒకే రకంగా లేదు " దీనిపై మీ అభిప్రాయంను తెలపండి ?

31. యుద్ధాల నివారణకు శాంతి స్థాపనకు కొన్ని నినాదాలు తయారు చేయుము.

లేదా

ప్రపంచంలో శాంతి నెలకొల్పటానికి ఐక్య రాజ్య సమితి నిర్వహించే వివిధ పాత్రలు ఏమిటి ?

32. రెండు ప్రపంచ యుద్ధాల కారణాల మీద క్లుప్తంగా రాయండి. ప్రపంచంలో ఏదైనా దేశాలలో ఈనాటికీ ఈ అంశాలు ఏమైనా ఉన్నాయా? ఏ రూపంలో?

లేదా

ప్రపంచ వ్యాప్తంగా అత్యధిక రాజకీయ వ్యవస్థలుగా ప్రజాస్వామ్యాలే ఉన్నాయి. ఇవి ప్రజల ఆకాంక్షలకు పూర్తిగా న్యాయం చేశాయా? ఈ అధ్యాయంలో ఇచ్చిన ఉదాహరణల ఆధారంగా 'ప్రజాస్వామ్యం – సామాజిక ఉద్యమాలు' అన్న అంశంపై చిన్న వ్యాసం రాయండి?

33. ఎ.

1. దక్షిణ భారతదేశంలో ఎత్తైన శిఖరం.
2. భారతదేశ ప్రామాణిక రేఖాంశం.
3. రాజీవ్ గాంధీ అంతర్జాతీయ విమానాశ్రయం.
4. చిప్కో ఉద్యమం జరిగిన రాష్ట్రం

లేదా

1. మూడు దేశాలలో ప్రవహిస్తున్న నది.
2. భారతదేశ రాజధాని.
3 అత్యధిక జనసాంద్రత గల రాష్ట్రం.
4. నర్మద డ్యాం.

బి.

1. ఐక్యరాజ్య సమితి ప్రధాన కార్యాలయం.
2. పాసియిజం దేశం.
3. డచ్ ఈస్ట్ ఇండీస్.
4. జపాన్

లేదా

1. నాజీయిజం దేశం
2. ప్రపంచంలో భూభాగపరంగా పెద్ద దేశం.
3. నైజీరియా
4. యునైటెడ్ కింగ్‌డమ్.

This Question Paper Prepared by **Sri Madithati Narasimha Reddy, Headmaster, Z.P.HIGH SCHOOL., SAMBEPALLI, YSR Dt. Cell : 9440246825**

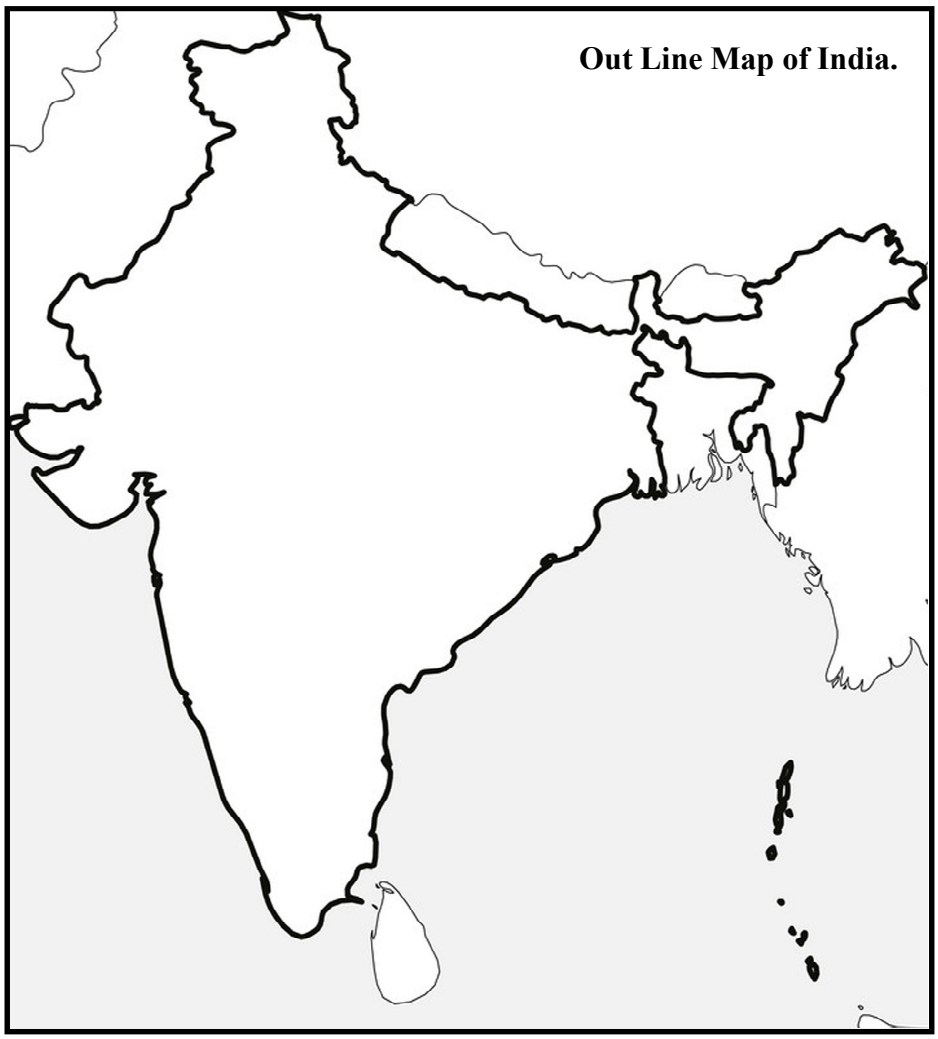
Out Line Map of India.

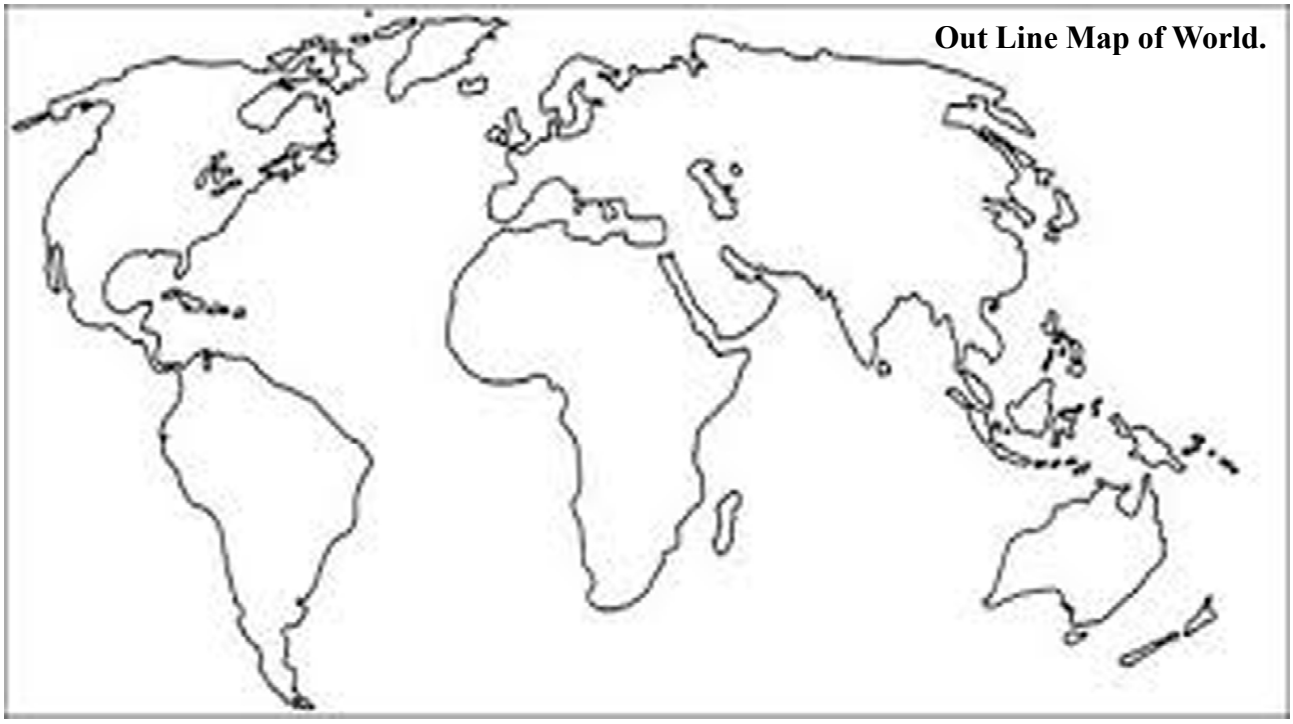
Out Line Map of World.

Test-1

21 T & 22 T

SSC PUBLIC EXAMINATIONS : JULY, 2020
District Common Examination Board, KADAPA, YSR DIST.

07-06-2020

SOCIAL STUDIES PAPER I & II
(TELUGU MEDIUM)
ANSWERS (KEY)

Time : 3.15 Hrs. Max. Marks : 100

Instructions

1. జవాబులు రాయడానికి కేటాయించబడిన మూడుగంటల సమయమునకు ఆదనంగా ప్రశ్నపత్రం చదువుకోవడానికి 15 నిమిషాల సమయం ఇవ్వబడినది.
2. అన్ని జవాబులను విడిగా ఇచ్చిన జవాబుల పుస్తకమునందే రాయవలెను.
3. ప్రశ్నపత్రము నందు నాలుగు విభాగములు ఉన్నాయి.
4. నాలుగో విభాగమునందు అంతర్గత ఎంపిక (ఇంటర్నల్ ఛాయిస్) కు అవకాశము ఉంది.

SECTION - I

Note : 1. ఈ విభాగం నందు ఏదైనా ప్రశ్నకు ఒకటి కంటే ఎక్కువమార్లు జవాబులు రాసినట్లయితే మొదటగారాసిన జవాబు మాత్రమే పరిగణనలోకి తీసుకోబడుతుంది.
2. అన్ని ప్రశ్నలకు జవాబులు రాయండి.
3. ప్రతి ప్రశ్నకు 1 మార్కు. 12 x 1 = 12

1. "ప్రచ్ఛన్న నిరుద్యోగిత వ్యవసాయరంగంలో ఒక సాధారణ విషయం."
ప్రశ్న : ప్రచ్ఛన్న నిరుద్యోగుల ఉపాంత ఉత్పాదకత ఎంత ?
జ. ప్రచ్ఛన్న నిరుద్యోగుల ఉపాంత ఉత్పాదకత శూన్యం.

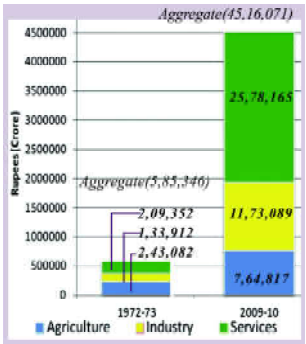

2. 1972-73లో జిడిపి కి ఎక్కువగా తోడ్పడిన రంగమేది?
జ. వ్యవసాయరంగం.

3. క్రింది వానిని జతపరుచుము.

ఎ) ఇన్ఫోసిస్	i) మందులు
బి) రాన్ బాక్సి	ii) సాంకేతిక పరిజ్ఞానం
సి) టాటా మోటార్స్	iii) వాహనాలు

జ. ఎ) ii బి) i సి) iii

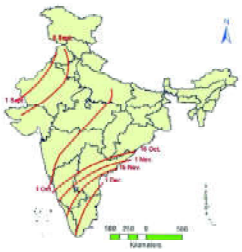

4. ప్రక్క పటం మనకు ఏమి తెలియ చేస్తున్నది?
జ. నైరుతి ఋతుపవనాల నిష్క్రమణం.

5. "ఒక వేళ మేము అడవి మీద హక్కులు కోల్పోతే మాకు కేవలము మిగిలేది పార, పలుగు మాత్రమే."
ప్రశ్న: దీనిని ఎవరు చెప్పారు?
జ. బావ మహాలియ

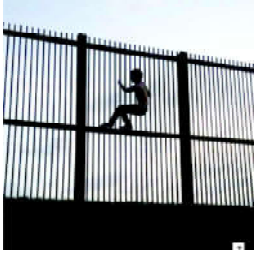

6. ప్రక్కనున్న చిత్రం ఏమి తెలుపుతున్నది ?
జ. అక్రమ వలసదారులు ప్రవేశించకుండా జాతీయ సరిహద్దులు రక్షణగా ఉన్నాయి. ఇది అమెరికా-మెక్సికో మధ్య ఉన్న సరిహద్దు.

7. క్రింది జతలలో అసంపూర్తిగా ఉన్నదానిని పూరింపుము.

1929-ఆర్థిక మాంధ్యం	1911-

జ. చైనాలో రిపబ్లిక్ ఏర్పాటు.

8. క్రింది దేశాల్ని తూర్పు నుండి పడమరకు అమర్చండి.

ఎ) నైజీరియా బి) జపాన్ సి) చైనా డి. న్యూజిలాండ్

జ. న్యూజిల్యాండ్, జపాన్, చైనా, నైజీరియా

9. క్రింది వానిలో సరియైన వాక్యాన్ని కనుగొనుము.

i) నేపాల్‌లో 1959లో మొదటిసారి ఎన్నికలు జరిగాయి.

ii) 1959 లో నేపాల్ రాజు జ్ఞానేంద్ర.

జ. i) నేపాల్‌లో 1959లో మొదటిసారి ఎన్నికలు జరిగాయి.

10. INA ను విస్తరించుము.

జ. భారత జాతీయ సైన్యం. (ఇండియన్ నేషనల్ ఆర్మీ)

11. 'గరీబీ హటావో" నినాదాన్ని ఇచ్చిందెవరు?

జ. శ్రీమతి ఇందిరా గాంధి

12. క్రింది వాటిలో వేరుగా ఉన్న దానిని గుర్తించండి ?

పోలెండ్, హంగేరీ, తూర్పు జర్మనీ, స్పెయిన్

జ. స్పెయిన్

SECTION - II

గమనిక: 1. అన్ని ప్రశ్నలకు సమాధానాలు వ్రాయండి. 8 x 2 = 16

2. ప్రతి ప్రశ్నకు 2 మార్కులు.

13.

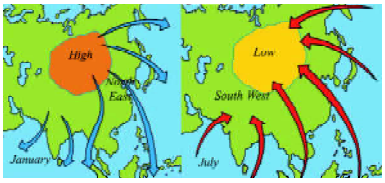

క్రింది ప్రశ్నలకు ఇచ్చిన పటం ఆధారంగా జవాబులు రాయండి.

i) అల్ప పీడనం ఏర్పడుటకు ప్రధాన కారణం ఏమిటి ?

జ. కర్కట రేఖా ప్రాంతంలో సూర్యుడి కిరణాలు నిట్ట నిలువుగా ప్రసరించడం.

ii) అధిక పీడనం ఏర్పడుటకు ప్రధాన కారణం ఏమిటి ?

జ. సూర్యని ఏటవాలు కిరణాలు లేదా ఉత్తరార్ధ గోళంలోని శీతాకాలం.

14. **మీ ప్రాంతంలోని ప్రధాన వ్యవసాయేతర పనులు ఏమిటి?**

జ. మా ప్రాంతంలోని ప్రధాన వ్యవసాయేతర పనులు :

1. పాడిపరిశ్రమ 2. నేత పరిశ్రమ 3. కుమ్మరి పని
4. కమ్మరి పని 5. వంద్రంగి పని 6. బుట్టల అల్లకం
7. ఇటుకల తయారీ 8. రవాణా 9. దుకాణాల నిర్వహణ
10. మిఠాయి దుకాణాలు, హోటళ్ళు 11. దర్జీపని
12. మీ సేవ కేంద్రాల నిర్వహణ 13. కంప్యూటర్, ఆంగ్లభాష శిక్షణ కేంద్రాలు

15. కరువు నివారణకు రెండు నినాదాలు రాయండి.

జ. 1. వర్షపు నీటిని ఒడిసి పడుతాం– నిలవ చేద్దాం.

2. నేటి పొదుపు–భవిష్యత్తుకు మలుపు.

3. చెట్లు వానకు పిలుపు.

4. వర్షం లేనిదే జీవితం లేదు.

16. ప్రభుత్వ పాఠశాలల్లో జగనన్న గోరుముద్ద పెట్టడానికి గల మూడు కారణాలేమిటి ?

జ. 1. హాజరు శాతం పెంచడం

2. పౌష్టికాహారం అందించడం

3. ఆహార భద్రత

17. **అమెరికా అంతటి బలమైన దేశాన్ని వియత్నాం వంటి చిన్న దేశం ఎలా ఎదిరించగలిగింది?**

జ. 1. వియత్నాం ప్రజలకు దేశభక్తి, జాతీయతాభావం ఎక్కువ

2. వియత్నాం ప్రజల శక్తి సామర్థ్యాలను అమెరికా తక్కువగా అంచనా వేసింది.

3. అంతేకాకుండా వియత్నాం లక్షలాది పేద రైతాంగ నిబద్ధతను అమెరికా తక్కువ అంచనా వేసింది.

4. జాతీయతాభావంతో ప్రేరణ పొంది భూసంస్కరణలతో ఉత్సాహం పొందిన వియత్నాం పేద రైతాంగం ప్రపంచంలో కెల్లా మేటి సైన్యాన్ని ఓడించడంలో కీలకపాత్ర పోషించింది.

18. **చైనాలోని మే 4 సంఘటనను వివరించండి ?**

జ. 1. వర్సయిల్ శాంతి సమావేశం నిర్ణయాలను నిరసిస్తూ 1919, మే 4న బీజింగ్‌లో ఒక నిరసన ప్రదర్శన చేపట్టారు.

2. మొదటి ప్రపంచ యుద్ధంలో గెలుపొందిన బ్రిటన్ పక్షాన ఉన్నప్పటికీ జపాన్ ఆక్రమించిన ప్రాంతాలు చైనాకు తిరిగి రాలేదు.

3. ఈ నిరసన ఒక ఉద్యమంగా రూపొంది 'మే 4 ఉద్యమం' గా పిలవబడసాగింది.

4. దేశ వనరులను నియంత్రిస్తున్న విదేశీయులను తరిమివెయ్యాలని, పేదరికాన్ని తగ్గించి అసమానతలను తగ్గించాలని విప్లవకారులు కోరసాగారు.

19. **1956 తరువాత ఆంధ్రప్రదేశ్‌లో పనిచేసిన నలుగురు ముఖ్యమంత్రుల పేర్లు రాయండి.**

1. నీలం సంజీవ రెడ్డి 2. దామోదరం సంజీవయ్య 3. కాసు బ్రహ్మానంద రెడ్డి
4. పి.వి. నరసింహా రావు 5. జలగం వెంగళ రావు 6. మర్రి చెన్నా రెడ్డి
7. టి. అంజయ్య 8. భవనం వెంకట్రామి రెడ్డి 9. కోట్ల విజయభాస్కర్ రెడ్డి
10. యన్.టి.రామారావు 11. ఎన్.జనార్ధన్ రెడ్డి 12. నారా చంద్రబాబు నాయుడు
13. డాక్టర్ వై.యస్. రాజశేఖర్ రెడ్డి, 14. కె. రోశయ్య
15. ఎన్. కిరణ్ కుమార్ రెడ్డి 16. వై.యస్.జగన్ మోహన్ రెడ్డి

20. **సమాచార హక్కు చట్టం ప్రజాస్వామ్యానికి ఉన్న అసలైన స్ఫూర్తిని తెలియచేస్తుంది. దీనిని మీరు ఎలా సమర్థిస్తారు?**

జ. అవును, సమాచార హక్కు చట్టం ప్రజాస్వామ్యానికి ఉన్న అసలైన స్ఫూర్తిని తెలియచేస్తుంది. దీనిని ఈ క్రింద తెలియజేసిన విధంగా సమర్థించవచ్చు.

1. ప్రజాస్వామ్యం అంటేనే ప్రజలకు అధికారం ఇచ్చే ప్రభుత్వం. ప్రభుత్వం చేసే ప్రతి పనిలో ప్రజలకు జవాబుదారిగా ఉండే విధంగా ఈ చట్టం అవకాశం కల్పిస్తుంది.

2. ప్రభుత్వ పని తీరును ప్రశ్నించే అధికారాన్ని కల్పించే ఈ చట్టం సామాన్య పౌరునికి సైతం ఒక శక్తివంతమైన ఆయుధంలా పని చేస్తుంది.

3. దీని ద్వారా సామాన్య ప్రజలు ప్రభుత్వ పని తీరును పర్యవేక్షణ చేయవచ్చు.

4. ప్రభుత్వ సంస్థలలో పారదర్శకతను పెంపొందించటానికి, అవినీతి స్కాములపై పోరాటం చేయటానికి ఈ చట్టం సహాయపడుతుంది.

SECTION - III

గమనిక: 1. అన్ని ప్రశ్నలకు సమాధానాలు వ్రాయండి.

2. ప్రతి ప్రశ్నకు 4 మార్కులు. **8 x 4 = 32**

21. **హిమాలయాలు ప్రస్తుతం ఉన్న స్థానంలో లేకపోతే భారత ఉపఖండ శీతోష్ణస్థితులు ఎలా ఉండేవి ?**

జ. 1. భారతదేశ శీతోష్ణస్థితులను ప్రభావితం చేయడంలో హిమాలయాలు ముఖ్యపాత్రను పోషిస్తున్నాయి.

2. వీటి యొక్క ఎత్తు, పొడవు వలన బంగాళాఖాతం మరియు హిందూ మహాసముద్రం నుండి వచ్చే వేసవి ఋతుపవనాలను అడ్డుకొని వర్షం పడడానికి కారణమవుతున్నాయి.

3. మధ్య ఆసియా నుండి వచ్చే అతి శీతల గాలులను భారతదేశంలోకి ప్రవేశించకుండా అడ్డుకుంటున్నవి.
4. హిమాలయాలు లేకపోయినట్లయితే వర్షపాతం లేక మొత్తం భారతదేశం ఎడారిగా మారిపోయి ఉండేది.

22. అబ్బాయిలతో పోలిస్తే అమ్మాయిల చదువుకు తల్లిదండ్రులు తక్కువ ప్రాధాన్యత ఎందుకు ఇస్తారు ?

జ. 1. తల్లిదండ్రులు బాలురు కంటే బాలికల చదువుకు తక్కువ ప్రాదాన్యత ఇస్తారు
2. దానికి ప్రధాన కారణమేమంటే లింగ వివక్షత
3. బాలురు వారసత్వానికి మరియు వంశ అభివృద్ధికి తోడ్పడతారని తల్లిదండ్రులకు నమ్మకం
4. వివాహ వ్యవస్థ ననుసరించి స్త్రీలు వాళ్ల భర్త కుటుంబంతోనే వుండాలి. అందువలన బాలికల తల్లిదండ్రులు ఆమె విద్యకోసం తక్కువ శ్రద్ధ చూపిస్తారు.
5. బాగా చదివిన అమ్మాయికి ఆమె కంటే ఎక్కువ చదివిన భాగస్వామితో పెళ్లి చేయటం అనేది ఎక్కువ ఖర్చుతో కూడిన పని.
6. బాలికలు తమసోదరి, సహోదరుల సంరక్షణను తీసుకోవడం వలన వాళ్లు చదువుకొనే అవకాశానికి అవరోధం ఏర్పడుతుంది.
7. గ్రామీణ ప్రాంతాలలో కనీస వివాహ వయస్సు కంటే ముందుగానే వివాహం జరగడం వల్ల వారి చదువును ఆపివేయడం జరుగుతూ వుంది.
8. వలస కుటుంబాలలో బాలికల విద్యకు ప్రాధాన్యం చాలా తక్కువ.
9. గ్రామీణ కుటుంబాలలో బాలికలకే గృహసంబంధిత పనులు, చిన్నపిల్లలను పెంచే బాధ్యత మొ॥నవి అప్పచెబుతున్నారు.

23.

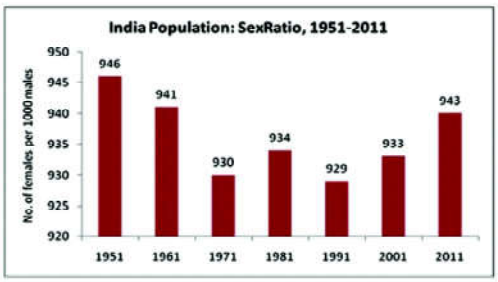

ఈ క్రింది గ్రాఫ్‌ను పరిశీలించి, ఇచ్చిన ప్రశ్నలకు జవాబులు రాయండి.

i) **951వ సంవత్సరంలో ప్రతి 1000 మంది పురుషులకు ఎంత మంది స్త్రీలు ఉన్నారు ?**

జ. 946 మంది.

ii) **ఏ సంవత్సరంలో అతి తక్కువ స్త్రీ, పురుష నిష్పత్తి నమోదయింది ?**

జ. 1991 లో

iii). **ఏ సంవత్సరంలో అతి ఎక్కువ స్త్రీ, పురుష నిష్పత్తి నమోదయింది ?**

జ. 1951 లో.

iv) **1951-2011 మధ్యకాలంలో స్త్రీ, పురుష నిష్పత్తి ఎలా ఉంది ?**

జ. హెచ్చుతగ్గులుగా ఉంది.

24. మీ ప్రాంతంలో పట్టణీకరణ వల్ల ఎదురవుతున్న సమస్యలను తెలపండి.

జ. **పట్టణీకరణ వల్ల ఎదురవుతున్న సమస్యలు :-**

1.స్థలం కొరత 2. మురికివాడల పెరుగుదల 3. ధ్వని, వాయు, నీటి కాలుష్యం
4. ట్రాఫిక్ సమస్య 5. గృహ వసతి సమస్య 6. మంచినీటి సమస్య
7. మురుగునీటిపారుదలసమస్య 8. వాహన వినియోగం పెరుగుదల 9. చెత్త పెరగటం
10. భూమిలో కలిసిపోని లేదా కుళ్లిపోవటానికి ఎక్కు సమయం పట్టే పదార్థాల వినియోగం పెరగటం.

25.

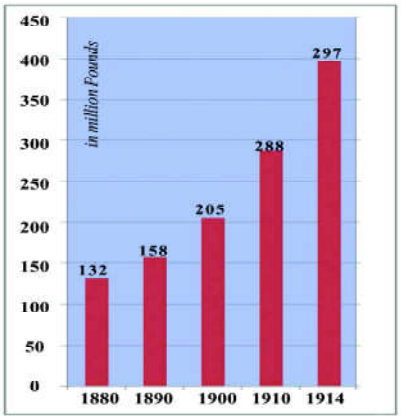

క్రింద తెలిపిన అగ్రదేశాల ఆయుధాల వ్యవయానికి సంబంధించిన దిమ్మ చిత్రాన్ని పరిశీలించి ఇచ్చిన ప్రశ్నలకు సమాధానాలు రాయండి?

1. ప్రక్క దిమ్మె చిత్రంలో నీవు ఏమీ పరిశీలించావు ?

జ. 1880 నుండి 1914 నాటికి అగ్రదేశాలు ఆయుధాలను చాలా పెంచాయి.

2. 1914 లో ఎన్ని మిలియన్ పౌండ్లు ఆయుధాలపై ఖర్చు చేశారు ?

జ. 397 మి. పౌండ్లు

3. 1880 - 1914 మధ్య అగ్రరాజ్యాలు ఆయుధాలపై ఖర్చు చేసిన పౌండ్లలో తేడా ఎంత?

జ. 265 మి. పౌండ్లు

4. గత 30 సం॥ లలో అగ్ర దేశాల సైనిక ఖర్చులో వచ్చిన మార్పు ఏమిటి?

జ. సైనిక ఖర్చు పెరిగింది. యుద్ధాల సంఖ్య పెరగడం వలన దేశాల మధ్య ఆయుధ పోటీ పెరిగి సైనిక ఖర్చు పెరిగింది.

Military expenditure by great powers (Germany, Austria-Hungary, Great Britain, Russia, Italy and France 1880-1914 (source The Times Atlas of World History, London 1978)

26.

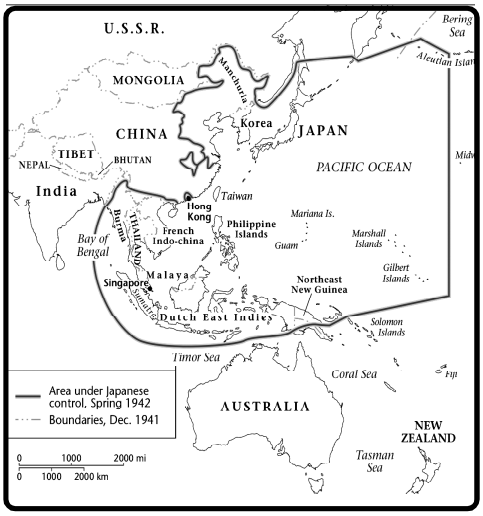

పటం పరిశీలించి ఈ క్రింది ప్రశ్నలకు సమాధానాలు వ్రాయుము.

1. జపాన్‌చే ఆక్రమించబడిన భారతదేశం యొక్క పొరుగుదేశం ఏది?

జ. **మయన్మార్ (బర్మా)**

2. జపాన్ నియంత్రణలో అధిక భాగం ఏ మహాసముద్రంలో భాగంగా ఉంది?

జ. **ఫసిఫిక్ మహా సముద్రం.**

3. జపాన్ నియంత్రణలో వున్న చైనా ప్రాంతం ఏది?

జ. **మంచూరియా**

4. క్రీ.శ. 1942 లో జపాన్ మంగోలియా పై నియంత్రణ కలిగి వుందా?

జ. **లేదు**

27. **భారతదేశ విభజనకుదారి తీసిన వివిధ కారణాల జాబితాను తయారు చేయండి.**

జ. **భారతదేశ విభజనకు అనేక కారణాలు ఉన్నాయి. అవి :-**

1. బ్రిటిష్ వారి 'విభజించు - పాలించు' విధానం ఒక కారణం.
2. భారత జాతీయ కాంగ్రెస్ పార్టీ ముస్లిం వర్గాలకు భరోసా కల్పించలేకపోవడం.
3. కాంగ్రెస్ నాయకులు, ముస్లింలీగ్ నాయకులకు మధ్యగల సిద్ధాంత వైరుధ్యాలు.
4. ముస్లింలీగ్ పార్టీ క్రమంగా ముస్లిం వర్గాల మద్దతు కూడకట్టుకొని, ముస్లిం ప్రతినిధిగా అవతరించింది.
5. విభజన వలన కలిగే లాభాలను సమర్థవంతంగా ముస్లింలకు ముస్లింలీగ్ వివరించింది.
6. 1946 ఆగష్టు 16న దేశవిభజన కోసం కోల్‌కతాలో ' ప్రత్యక్ష కార్యాచరణ' ను ముస్లింలీగ్ ప్రకటించింది.
7. తుదకు వైస్రాయ్ మౌంట్ బాటన్ 1947 ఆగష్టు 14న దేశ విభజనను ప్రకటించారు.

28. ఇచ్చిన దత్తాంశాన్ని చదివి ప్రశ్నలకు సమాధానాలు రాయండి.

అధికారంలో ఉన్న పార్టీలు (నేషనల్ ఫ్రంట్ 1989-90)	అధికారంలో ఉన్న పార్టీలు (యునైటెడ్ ఫ్రంట్ 1996-98)	అధికారంలో ఉన్న పార్టీలు (నేషనల్ డెమోక్రటిక్ అలయెన్స్ 1998-2004)
జెడి, డియంకె, ఎజిపి, టిడిపి, జమ్ము & కాశ్మీర్ నేషనల్ కాన్ఫరెన్స్ (జెకెయన్‌సి)	జెకెయన్‌సి, టిడిపి, టిఎంసి, సిపిఐ, ఎజిపి, డియంకె, యంజిపి, సమాజ్‌వాది	జెడియు, యస్ఎడి, ఎఐఎడిఎంకె, జెకెయన్‌సి, తృణమూల్ కాంగ్రెస్ పార్టీ, బిజు జనతా దళ్, శివసేన
మద్దతునిచ్చిన పార్టీలు సిపిఎం, సిపిఐ, బిజెపి	మద్దతునిచ్చిన పార్టీలు సిపిఎం	మద్దతునిచ్చిన పార్టీలు టిడిపి

ఎ. నేషనల్ ఫ్రంట్, యునైటెడ్ ఫ్రంట్ ప్రభుత్వాలలో అధికారంలో ఉండి ప్రభుత్వానికి బయటనుండి మద్దతు ఇచ్చిన పార్టీలు ఏవి ?

జ. సి.పి.ఐ., సి.పి.ఎం., బి.జె.పి.

బి. మూడు ప్రభుత్వాలలోను అధికారంలో కొనసాగిన పార్టీ ఏది ?

జ. నేషనల్ కాన్ఫరెన్స్ (జమ్ము & కాశ్మీర్)

సి. 1996లో ఏ కూటమి సంకీర్ణ ప్రభుత్వాన్ని ఏర్పాటు చేసినది?

జ. యునైటెడ్ ఫ్రంట్

డి. పై పట్టికలో సంకీర్ణ ప్రభుత్వాలు ఏర్పాటు చేసిన కూటములు ఏవి ?

జ. **నేషనల్ ఫ్రంట్, యునైటెడ్ ఫ్రంట్, నేషనల్ డెమోక్రటిక్ అలయెన్స్**

SECTION - II

గమనిక: 1. అన్ని ప్రశ్నలకు సమాధానాలు వ్రాయండి. **5 x 8 = 40**

2. ప్రతి ప్రశ్నకు 8 మార్కులు.

29 **భారతదేశ శీతోష్ణస్థితిని ప్రభావితం చేసే అంశాలను వివరించండి.**

జ. భారతదేశ శీతోష్ణస్థితిని ప్రభావితం చేయు అంశాలు ఏమనగా

1. అక్షాంశము 2. భూమికి – నీటికి గల సంబంధం
3. భౌగోళిక స్వరూపము 4. వాతావరణంలో ఉపరితల గాలి ప్రసరణ

1. అక్షాంశము :

ఎ. ఒక ప్రదేశం యొక్క ఉష్ణోగ్రత ఆ ప్రదేశం యొక్క అక్షాంశంపై ఆధారపడి ఉంటుంది. ఉన్నత అక్షాంశాల కంటే నిమ్న అక్షాంశాల వద్ద ఉష్ణోగ్రత ఎక్కువ.

బి. దక్షిణ భారతదేశం భూమధ్యరేఖకు దగ్గరగా ఉష్ణమండలంలో ఉన్నందున ఉత్తర భారతదేశం కంటే అధిక ఉష్ణోగ్రతను కలిగి ఉంటుంది.

2. భూమికి – నీటికి గల సంబంధం :

ఎ. భూభాగంతో పోల్చినప్పుడు జల ప్రాంతాలు నిదానంగా వేడెక్కి నిదానంగా చల్లబడతాయి.

బి. ఈ కారణంగా భూ మరియు సముద్ర పవనాలు ఏర్పడి తీర ప్రాంత శీతోష్ణస్థితిని ప్రభావితం చేస్తాయి.

3. భౌగోళిక స్వరూపం :

ఎ) భౌగోళిక స్వరూపం లేదా ఎత్తు ఒక ప్రదేశం యొక్క శీతోష్ణస్థితిని ప్రభావితం చేస్తాయి.

బి) ఈ కారణంగా ఎత్తైన ప్రాంతాలు వేసవిలో కూడా తక్కువ ఉష్ణోగ్రతను కలిగి వేసవి విడిది కేంద్రాలుగా ఉన్నాయి. ఉదా : సిమ్లా, నైనిటాల్, ముస్సోరి, కొడైకెనాల్.

4. వాతావరణంలో ఉపరితల గాలి ప్రసరణ :

ఎ. అత్యంత వేగంగా వీచే ఉపరితల వాయు ప్రవాహాలను జెట్ స్ట్రీమ్స్ అంటారు.

బి. ఈ జెట్ ప్రవాహం వల్ల చుట్టూ ఉన్న ఉష్ణోగ్రత చల్లబడుతుంది.

లేదా

జలసింధి గ్రామ ప్రజలు తమ ఊరినుంచి తరలి వెళ్ళడానికి ఎందుకు తిరస్కరించారు?

జ. జలసింధి గ్రామ ప్రజలు తమ ఊరి నుండి తరలి వెళ్ళడానికి తిరస్కరించిన కారణాలు :

1. వారికి గ్రామ వాతావరణంతో గల సాన్నిహిత్యం, ఆడవితో గల అనుబంధం
2. వారు అడవిని తల్లిగా, స్నేహితునిగా మరియు బంధువుగా భావిస్తున్నారు.
3. పట్టణ సంస్కృతి పట్ల అవగాహన లేకపోవుట, అభద్రతాభావం.
4. వారు ఇతర ప్రదేశాలకు వలస వెళితే నిరుద్యోగాన్ని, ఇతర సమస్యలను ఎదుర్కోవలసి వస్తుందనే భావన.

30. వలస వెళ్లిన వాళ్లు ఆ ప్రాంతంలో సమస్యలు సృష్టిస్తారా/ సమస్యలకు కారణం అవుతారా? దీనిపై వ్యాఖ్యానించండి.

జ. 1. అవును. నా అభిప్రాయములో వలస వెళ్లినవారు ఇబ్బందులు పెడతారు.

2. వలస దారులకు ప్రభుత్వం అన్ని సౌకర్యాలు కల్పించలేదు.
3. కొద్దికాలం తరువాత వలసదారులు సౌకర్యాలకై ప్రభుత్వాన్ని ప్రశ్నిస్తారు.
4. వలసదారులు వలస వెళ్లిన ప్రాంతంలో వారి గుర్తింపుకై ఉద్యమాలు చేపట్టడం ద్వారా ఇబ్బందులు పెడతారు. ఉదా : శ్రీలంకలోని తమిళులు.

లేక

"ప్రపంచీకరణ ప్రభావం ఒకే రకంగా లేదు " దీనిపై మీ అభిప్రాయం తెలపండి ?

జ. **ప్రపంచీకరణ :** దేశీయ మార్కెట్లను ఇతర దేశాల / ప్రపంచ దేశాల మార్కెట్లతో అనుసంధానించే ప్రక్రియ ప్రపంచీకరణ. ఇందులో పరస్పర ప్రయోజనాలు ఉంటాయి.

1. గత 15 సం. లుగా ప్రపంచీకరణ భారత ఆర్థిక వ్యవస్థలో విస్తృతంగా కొనసాగుతూ వుంది.
2. ఉత్పత్తిదారుల మధ్య గొప్ప పోటీ నెలకొని వుంది.
3. స్థానిక మరియు విదేశీ ఉత్పత్తి దారులు పట్టణ ప్రాంతాలలో లాభాలను పొందగలినారు. వినియోగదారునికి తక్కువ రేటుకు నాణ్యమైన ఉత్పత్తులలో మరింత మెరుగ్గా ఉన్నదాన్ని ఎంచుకోవచ్చు.
4. కాబట్టి పట్టణ ప్రాంతాల ప్రజలలో జీవన ప్రమాణం గతం కంటే పెరిగిందని చెప్పవచ్చు.
5. కాబట్టి ప్రపంచీకరణ వినియోగదారులతో పాటు ఉత్పత్తి దారులలో నైపుణ్యం, సంపదను పెంచిందని చెప్పవచ్చు.

లోపాలు :

1. చిన్న చిన్న ఉత్పత్తి దారులు ప్రపంచీకరణ వలన నష్ట పోయారు.
2. పేదరికాన్ని జయించటంలో ఇది విఫలమైనది.
3. ప్రపంచీకరణ, పోటీ వలన కార్మికుల ఉద్యోగాలకు దీర్ఘ కాలంలో భద్రత లేకుండా పోయింది.
4. ప్రపంచీకరణ వలన పేద మరియు ధనిక వర్గాల అసమానతలు మరింత పెరిగాయి.

31. యుద్ధాల నివారణకు, శాంతి స్థాపనకు కొన్ని నినాదాలు తయారు చేయుము.

జ. 1. యుద్ధం ఖరీదైతే – శాంతి ఉచితం.

2. ఆయుధాలతో కాకుండా పదాలతో పలకరిద్దాం.

3. హింసకు స్వస్తి పలుకుదాం – శాంతిని స్థాపిస్తాం.

4. శాంతి లేనిదే – సంతోషం లేదు.

5. చర్చలతో శాంతి – బుల్లెట్లతో అశాంతి.

6. మారణాయుధాలను నాశనం చేద్దాం – రక్తపాతాన్ని నివారిద్దాం.

లేక

ప్రపంచంలో శాంతి నెలకొల్పటానికి ఐక్య రాజ్య సమితి నిర్వహించే వివిధ పాత్రలు ఏమిటి ?

జ. ప్రపంచ దేశాలమధ్య సామరస్య వాతావరణం, శాంతి స్థాపనకై 1945, అక్టోబరు 24న ఐక్యరాజ్య సమతి స్థాపించబడింది. పరస్పర చర్చలు, దౌత్యనీతి సత్సంభంధాలు నెలకొల్పి యుద్ధ పరిస్థితులను తొలగించాలన్నది యు.యన్.ఒ లక్ష్యం.

ప్రపంచ శాంతిని సాధించటంలో ఐక్యరాజ్య సమితి పాత్ర

1) **ఆయుధ నియంత్రణ :–** ఐక్యరాజ్య సమితి ప్రపంచ శాంతిని సాధించడానికి ప్రచ్ఛన్నయుద్ధాన్ని నివారించింది. అణ్వాయుధాల తగ్గింపుకై రష్యా, అమెరికాలపై ఒత్తిడి పెంచింది.

2) **ఇండోనేషియా స్వాతంత్ర్యం :–** డచ్ నుంచి ఇండోనేషియా స్వాతంత్ర్యం పొందడానికి సహకరించింది.

3) **పాలస్తీనా సమస్య :** – అరబ్‌లకు యూదులకు మధ్య వివాదాలను పరిష్కరించి యూదులకు ప్రత్యేక రాజ్యం ఏర్పరచింది.

4) **కొరియా సమస్య :–** ఉత్తర కొరియా, దక్షిణ కొరియాపై దాడి చేయటాన్ని ఆపివేయగల్గింది.

5) **సూయజ్ కాలువ వివాదం : –** ఇంగ్లాండ్‌కు ఈజిప్ట్‌కు మధ్య సూయజ్ కాలువ విషయంలో వివాదం చెలరేగినప్పుడు యుద్ధాన్ని నివారించటంలో కృషి చేసింది.

6) **కాశ్మీర్ సమస్య :–** భారత్–పాకిస్థాన్‌ల మధ్య కాశ్మీర్ గురించి ఉద్రిక్తత చెలరేగినప్పుడు రెండు దేశాల మధ్య యుద్ధం జరగకుండా ఆపగల్గింది.

7) **సైప్రస్ సమస్య : –** గ్రీకులకు, టర్కీలకు మధ్య పోరాటం జరిగినప్పుడు తగాదాలను నివారించింది

8) **నమీబియా స్వాతంత్రం** :– 1989లో నమీబియా స్వాతంత్ర్యం సాధించటానికి కృషి చేసింది. నమీబియా సమితిలో సభ్యత్వ హోదా పొందింది.

9) **సి.టి.బి.టి :–** 1995లో అణ్వస్త్ర పరీక్షల నిషేధ ఒప్పందం చేయబడింది.

10) **కాంగో స్వాతంత్ర్యం :–** బెల్జియం నుంచి స్వాతంత్ర్యం సంపాదించటానికి కాంగో ఎంతో కృషి చేసింది.

11) **కువైట్ స్వాతంత్ర్యం :–** ఇరాక్ నుంచి స్వాతంత్ర్యం పొందటంలో కువైట్‌కు సమితి సాయం చేసింది.

12) ఈ విధంగా మూడవ ప్రపంచయుద్ధం రాకుండా నిలువరించి శాంతిని కాపాడుతున్నది.

32. రెండు ప్రపంచ యుద్ధాల కారణాల మీద క్లుప్తంగా రాయండి. ప్రపంచంలో ఏదైనా దేశాలలో ఈనాటికీ ఈ అంశాలు ఏమైనా ఉన్నాయా? ఏ రూపంలో?

జ. రెండు ప్రపంచ యుద్ధాలకు తక్షణకారణాలతో బాటు, వేర్వేరు పరిస్థితులు మరికొన్ని పోలికలు కనిపిస్తాయి.

రెండు ప్రపంచ యుద్ధాలకు సాధారణ కారణాలు.

1. దురహంకారపూరిత జాతీయవాదం:

ఎ) దురహంకార పూర్వక జాతీయవాదంతో. జర్మనీలో నాజిజం, ఇటలీలో ఫాసిజం విధ్వంసకర మార్గంలో నడిచాయి. వీటి పురోగతి ప్రపంచదేశాలకు సవాలుగా మారింది.

బి) ఇది అధికార కేంద్రాలు ఏర్పడటానికి దారి తీసింది. రహస్యకూటములు ఏర్పడ్డాయి.

2. సామ్రాజ్యవాదం:-

ఎ) పారిశ్రామికంగా అభివృద్ధి చెందడం వలన సంపద పెరిగింది. పెరిగిన సంపదను యూరప్ దేశాలు వలస ప్రాంతాలలో పెట్టుబడి పెట్టడం సురక్షితంగా భావించాయి.

బి) వలసల కోసం పోటి నూతన పారిశ్రామిక దేశాల్లో పెరిగిపోయి ఒత్తిడి పెరిగి యుద్ధాలకు దారితీసింది.

సి) ఈ సామ్రాజ్యవాద వర్గాల మధ్య పోటీ ప్రపంచ యుద్ధాలకు దారితీశాయి.

3. రహస్య ఒప్పందాలు:

ఎ) రహస్య ఒప్పందాలు రెండు ప్రపంచ యుద్ధాలలో అత్యంత కీలకమైన పాత్ర పోషించాయి.

బి) బిస్మార్క్, ఆస్ట్రియా, ఇటలీలలో 1882లో త్రైమాసిక ఒప్పందం చేసుకున్నాడు.

సి) రష్యా, ఫ్రాన్స్, బ్రిటన్ కలసి 1907లో మిత్రరాజ్యకూటమి ఏర్పాటు చేసుకున్నాయి.

డి) ఈ కూటములు ఒక దానిపై మరొకటి అసూయ అనుమానాలతో వ్యవహరించాయి.

4. సైనికవాదం:

ఎ) ప్రతి దేశం పరస్పర పోటీతో సైన్యం, ఆయుధ సంపత్తి పెంచి ప్రజలలో యుద్ధానికి సహకరించే మానసిక స్థితిని కలిగించాయి.

బి) వర్సయిల్స్ సంధి షరతులతో అవమానపాలయిన జర్మనీ ప్రతీకారం తీర్చుకోవడానికి సైనిక సన్నాహాలు పెంచింది.

సి) జర్మనీ నుండి భవిష్యత్‌లో రాబోయే ప్రమాదం నుండి కాపాడు కోవడానికి ఇతర దేశాలన్ని సైనికబలగాలను పెంచుకున్నాయి.

ప్రస్తుతం కూడా కొన్ని కారణాలు కనిపిస్తున్నాయి. సామాజ్యవాదం, సైనికవాదం, పెట్టుబడి దారీ విధానం, జాతీయవాదం ఇప్పటికీ అమెరికా సంయుక్త రాష్ట్రాలు, పాకిస్తాన్, చైనా, ఇరాక్, రష్యా వంటి దేశాలలో ఉనికి కొనసాగిస్తూ ప్రపంచ యుద్ధాల వంటి మరొక యుద్ధం వచ్చే దశలో వెళుతున్నట్లు కనిపిస్తుంది.

లేదా

ప్రపంచ వ్యాప్తంగా అత్యధిక రాజకీయ వ్యవస్థలుగా ప్రజాస్వామ్యాలే ఉన్నాయి. ఇవి ప్రజల ఆకాంక్షలకు పూర్తిగా న్యాయం చేశాయా? ఈ అధ్యాయంలో ఇచ్చిన ఉదాహరణల ఆధారంగా 'ప్రజాస్వామ్యం - సామాజిక ఉద్యమాలు' అన్న అంశంపై చిన్న వ్యాసం రాయండి?

జ. 1. అవును. ప్రజాస్వామ్య ప్రభుత్వాలు ప్రజల ఆకాంక్షలకు న్యాయం చేస్తాయి.

2. ఎందుకనగా అవి ప్రజల చేత, ప్రజల కొరకు, ప్రజల వలన ఏర్పడిన ప్రభుత్వాలు కనుక అవి ప్రజల ఆకాంక్షలను నెరవేరుస్తాయి.

3. ప్రపంచవ్యాప్తంగా అత్యధికశాతం ప్రజల చేత ఆమోదించబడిన రాజకీయ వ్యవస్థ ప్రజాస్వామ్యము.

4. ప్రజాస్వామ్యంలో ప్రజలు అత్యంత జాగురుకత మరియ అప్రమత్తత కలిగి ఉంటారు. కనుక వారి ఆకాంక్షలకు న్యాయం జరుగుతుంది.

5. ప్రజల ఆకాంక్షలను ప్రభుత్వాలు నెరవేర్చని పక్షంలో ప్రజలు ఉద్యమాలు చేపడతారు.

6. అమెరికాలో జరిగిన మానవ హక్కుల ఉద్యమాలు ఈ కోవకు చెందినవి.

7. ప్రజాస్వామ్యంలో ప్రాధమిక హక్కులకు, ఆకాంక్షలకు ప్రజలు పోరాడవలసి వస్తుంది.

8. తెలంగాణా రాష్ట్రం ఏర్పాటు, పోలవరం ప్రాజెక్టు నిర్మాణం కొరకు సాగిన ఉద్యమాలను ఉదాహరణగా చెప్పవచ్చు.

A.

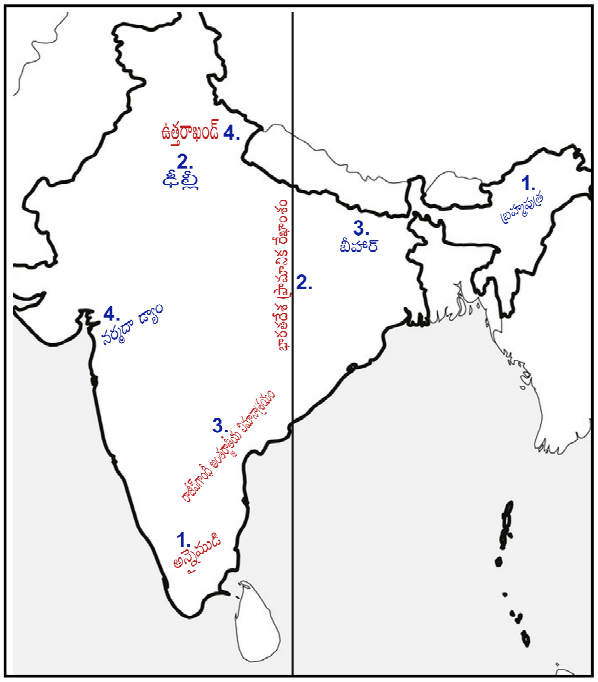

B.

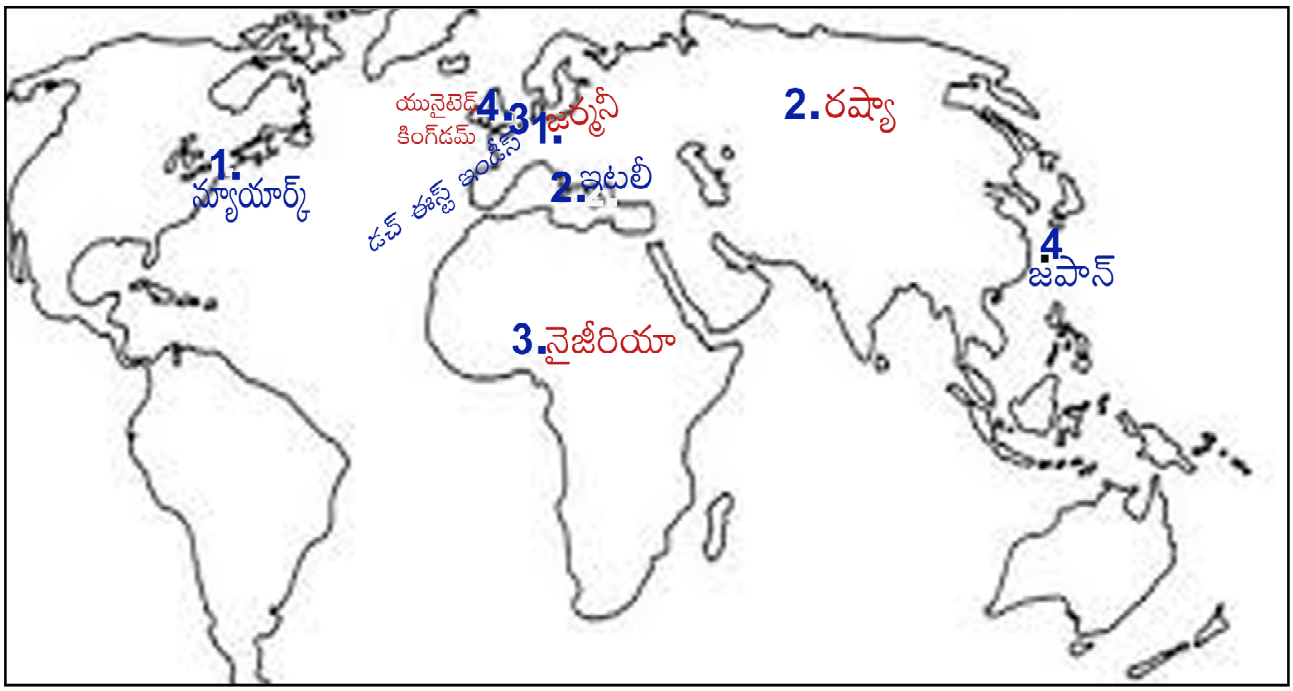

This Question Paper and Answers Prepared by ***Sri*** **Madithati Narasimha Reddy,**
Headmaster, Z.P.HIGH SCHOOL., SAMBEPALLI, YSR Dt. Cell : 9440246825

Test-1

21 E & 22 E

SSC PUBLIC EXAMINATIONS : JULY, 2020

District Common Examination Board, KADAPA, YSR DIST.

SOCIAL STUDIES PAPER I & II

07-06-2020

(ENGLISH MEDIUM)

Time : 3.15 Hrs. Max. Marks : 100

Instructions

1. **15 Minutes are allotted for reading the question paper in addition to 3.00 hours for writing the answers.**
2. **All answers should be written in the separate answer booklet.**
3. **There are four sections in the question paper.**
4. **There is internal choice in Section-IV.**

SECTION - I

Note : 1. If any question is answered more than once in this section, the earlier answer will only be considered.
2. Answer all the questions.
3. Each question carries 1 Mark. 12 x 1 = 12

1. "Disguised Unemployment is common in agriculture".
   Q. what is the output of Disguised Unemployment ?

2.

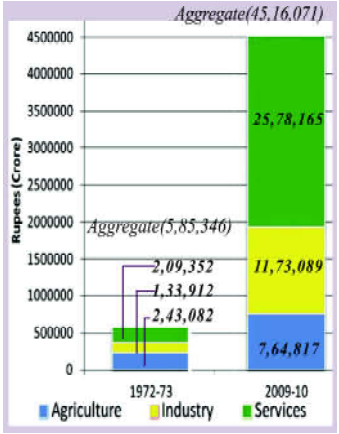

As per given graph, which was the largest contributor of GDP in 1972-73?

3. Match the following.

a) Infosys	i) Medicine
b) Ranbaxy	ii) I.T.
c) Tata motors	iii) Automobiles

4.

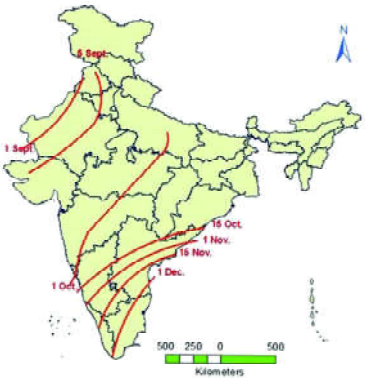

What does the given map depicts to us ?

5. "If we lost our right over the forest then we will only get spades and pickaxes, Nothing else"
   Q. Who said this ?

6.

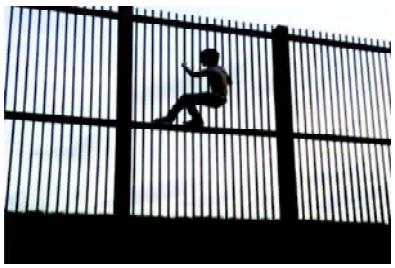

What does the given picture shows ?

7. Complete the pair that incompleted the following.

   i) 1929 - Economic depression ii) 1911 -

8. Arrange the countries from East to West ?

   A. Nigeria B. Japan C. China D. New Zealand

9. Choose the correct sentence

   i) The first elections were held in Nepal in 1959.

   ii) In 1959 the king of Nepal was Gnanendra.

10. Expand INA

11. Who had given the slogan "Garibi Hatao" ?

12. Find the odd one out from the following :

    Poland, Hungary, East Germany, Spain.

SECTION - II

Note : 1. Answer all the questions.
2. Each question carries 2 Marks. **8 x 2 = 16**

13.

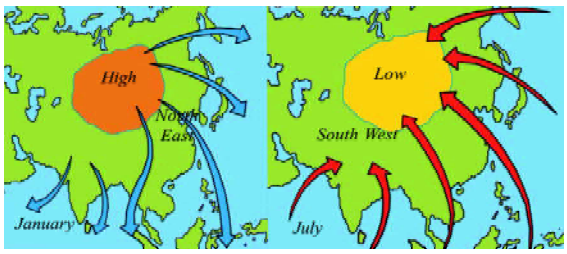

Answer the following questions based on the given Map.

    i. What is the main cause for low pressure belt ?

    ii. What is the main cause for the high pressure belt ?

14. What are the main non-farm production activities taking place in your region?

15. Write two slogans on eradication of drought?

16. What are the reasons for providing Jagananna Gorumudda in government schools ?

17. How was it possible for a small country like Vietnam to stand up the mighty of USA?

18. Write about May 4th Movement in China?

19. Name the any 4 Chief Ministers of Andhra Pradesh from 1956 ?

20. Explain how RTI Act enriches the Democracy.

SECTION - III

Note : 1. Answer all the questions.
2. Each question carries 4 Marks. **8 x 4 = 32**

21. If the Himalayas would have not been in its present position how would be the climatic conditions of the Indian sub-continent?

22. Why do you think parents accord less priority to girls education as compared to boys ?

23.

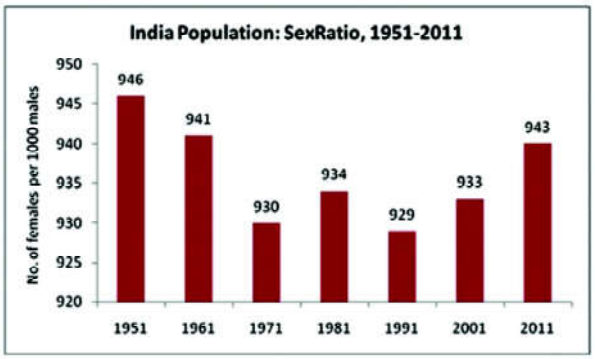

Observe the following graph and answer the questions.

i) What was the number of females per 1000 males in 1951?

ii) When was the sex ratio low ?

iii) When was the sex ratio high?

iv) How was the sex ratio from 1951-2011?

24. What are the urbanization problems do you observe in your area/nearby urban area?

25.

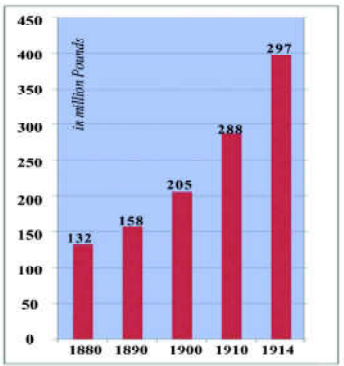

Study the bar diagram of the military expenditure by great powers and answer the given questions.

i). What do you observe in the bar diagram?

ii). How many million pounds were spent on armamentation in 1914 ?

iii). What was the difference between the pounds spend on armamentation by great powers in 1880 and 1914 ?

iv). What changes do you observe in the militery expenditure of the power bloks for the last 30 years?

Military expenditure by great powers (Germany, Austria-Hungary, Great Britain, Russia, Italy and France 1880-1914 (source The Times Atlas of World History, London 1978)

26.

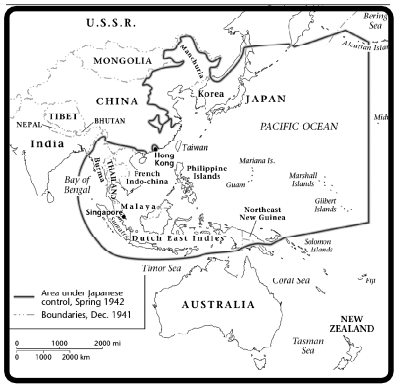

Observe the map and answer the following questions.

i). Which neighbouring country of India was occupied by Japan?

ii). Most of the area under control of Japan is a part of which Ocean?

iii). Which Chinese region was under control of Japan?

iv). Was Mongolia under the control of Japan in 1942?

27. Make list of various reasons for partition of the our country?

28. **Read the given data to answer the questions.**

Governing Parties (National Front 1989-90)	**Governing Parties** (United Front 1996-98)	**Governing Parties** (National Democratic Allance 1998-2004)
JD; DMK; AGP; TDP; Jammu & Kashmir National Conference (JKNC)	JKNC; TDP; TMC; CPI; AGP DMK; MGP; Samajwadi	JDU; SAD; AIADMK; JKNC; Trinamool Congress Party Biju Janatha Dal; Siva Sena;
Supporting Parties	**Supporting Parties**	**Supporting Parties**
CPM; CPI; BJP;	CPM	TDP

i) Which were the parties that participated in the governments of the National Front and United Front and supported the government from the outside ?

ii) Mention the name of the party that participated in the above three governments ?

iii) Which Coalition government in 1996 formed the government ?

iv) Name the Coalition Governments mentioned in the above table ?

SECTION - IV

Note : 1. Answer all the questions.
2. Each question carries 8 Marks. **5 x 8 = 40**

29. Describe India's climate controls.

(OR)

Why did the people of Jalsindhi village refuse to move out of the village?

30. Do you think migrants are trouble makers/ trouble shooters in their destinations? Comment on it ?

(OR)

"The impact of globalization has not been uniform". Write your opinion on it?

31. Prepare some slogans on the prevention of wars and promotion of peace.

(OR)

What are the different roles done by United Nations in order to build peace in the world?

32. Write a short note on various causes of two World Wars. Do you think any of these features are prevalent even today in countries around the world? How?

(OR)

Democracies have been identified as most prominent political system across the world. Do you think it has been able to take care of all expectations of people? Write a short note on 'democracy and social movements'.

33. A. Mark the following on the Outline map of India.

1. The highest peak in South India.
2. Indian Standard Meridian.
3. Rajiv Gandhi International Airport.
4. Chipco Movement State.

(OR)

1. The river that flows in three countries.
2. The Capital of India.
3. Highest population density state.
4. Narmada Dam.

B. Mark the following on the Outline map of World

1. The Headquarter of UNO.
2. Fascist Country.
3. Dutch East Indies.
4. Japan

(OR)

1. Nazist country
2. The largest country in respect of area in the world.
3. Nigeria
4. United Kingdom.

This Question Paper Prepared by **Sri Madithati Narasimha Reddy, Headmaster, Z.P.HIGH SCHOOL., SAMBEPALLI, YSR Dt. Cell : 9440246825**

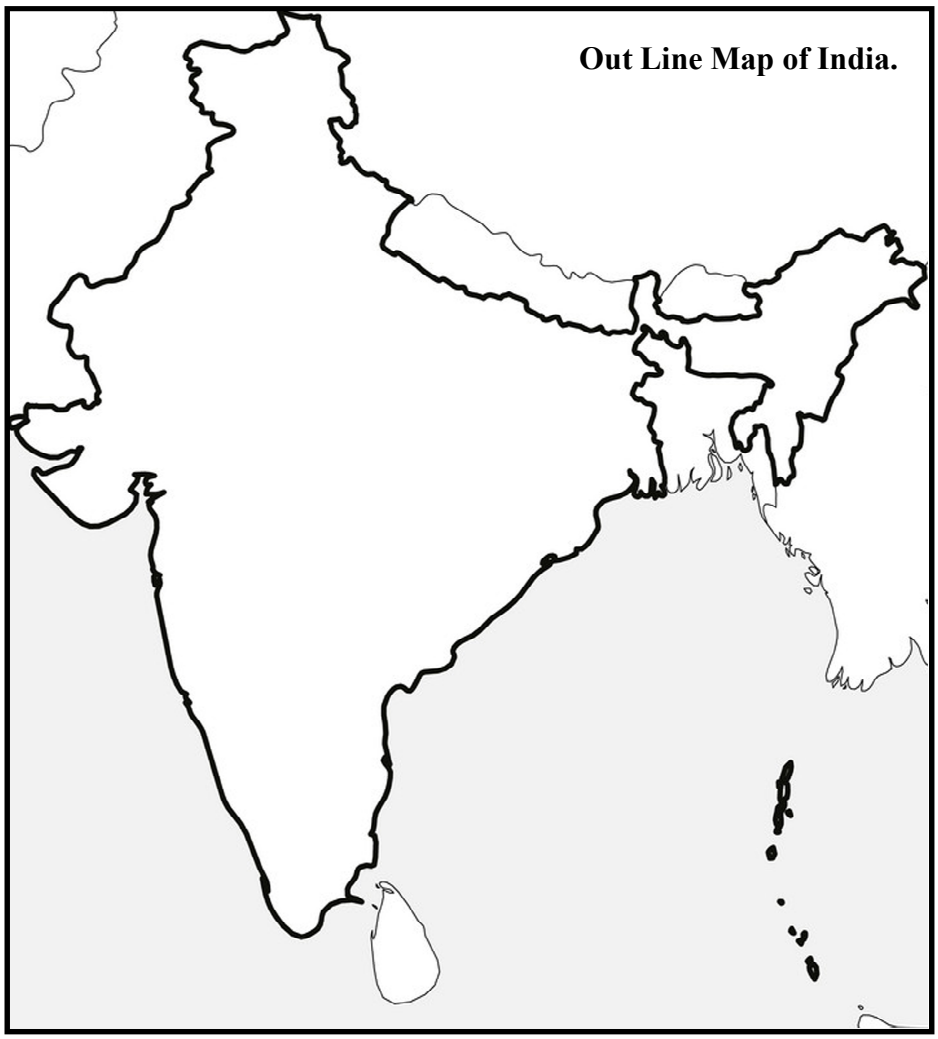
Out Line Map of India.

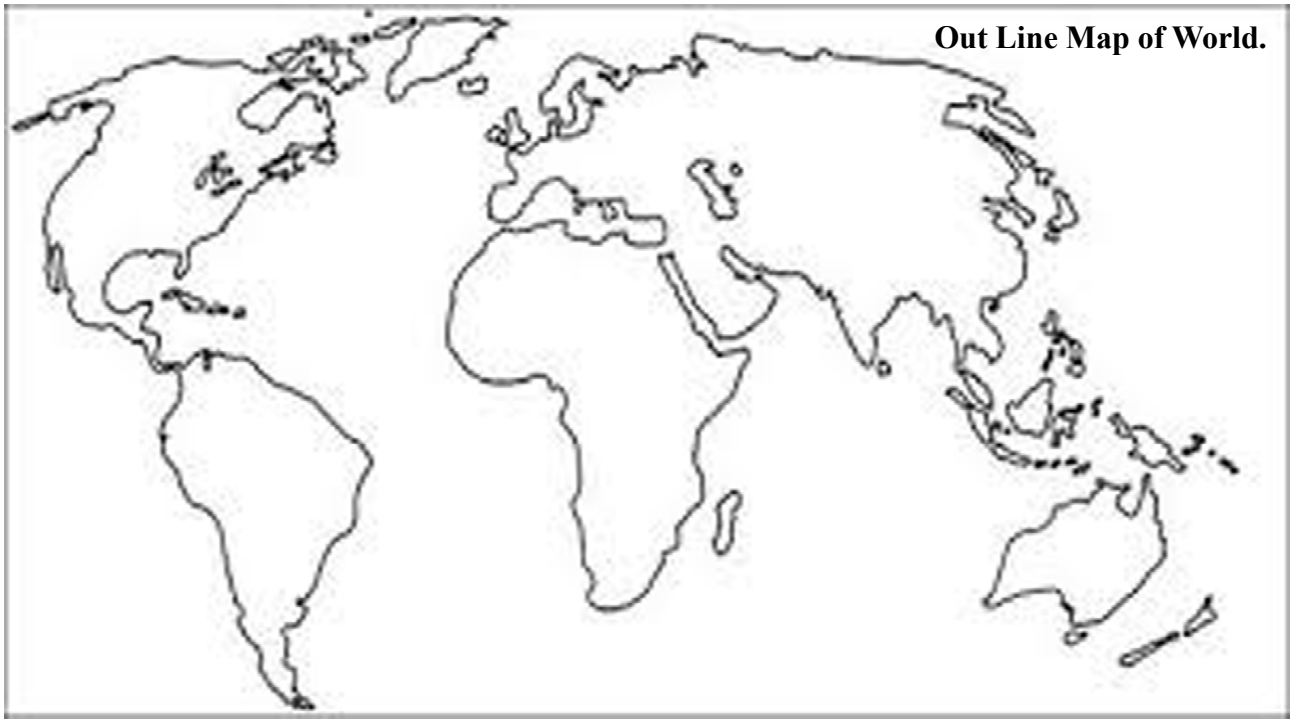
Out Line Map of World.

Test-1

21 E & 22 E

SSC PUBLIC EXAMINATIONS : JULY, 2020
District Common Examination Board, KADAPA, YSR DIST.

07-06-2020

SOCIAL STUDIES PAPER I & II
(ENGLISH MEDIUM)
ANSWERS (KEY)

Time : 3.15 Hrs. Max. Marks : 100

Instructions

1. 15 Minutes are allotted for reading the question paper in addition to 3.00 hours for writing the answers.
2. All answers should be written in the separate answer booklet.
3. There are four sections in the question paper.
4. There is internal choice in Section-IV.

SECTION - I

Note : 1. If any question is answered more than once in this section, the earlier answer will only be considered.
2. Answer all the questions.
3. Each question carries 1 Mark. 12 x 1 = 12

1.

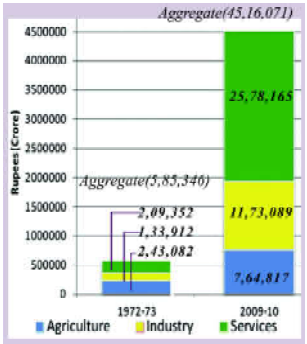

"Disguised Unemployment is common in agriculture".
Q. What is the output of Disguised Unemployment ?
A. It is unemployment does not affect aggregate output.

2. As per given graph, which was the largest contributor of GDP in 1972-73?
A. Agriculture was the largest contributor of GDP in 1972-73.

3. Match the following.

a) Infosys	**i) Medicine**
b) Ranbaxy	**ii) I.T.**
c) Tata motors	**iii) Automobiles**

A. a) ii b) i c) iii

4.

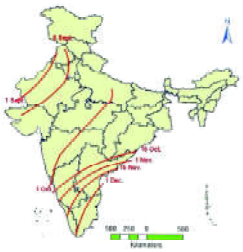

What does the given map depicts to us ?
A. Withdrawal of South-West Mansoons.

5. "If we lost our right over the forest then we will only get spades and pickaxes, Nothing else"
Q. Who said this ?
A. Bava Mahalia

6.

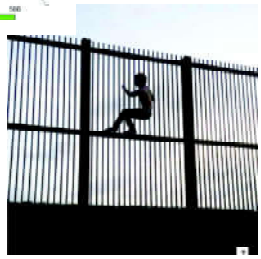

What does the given picture shows ?

A. National Boundaries are protected against migrants. This is U.S.A. and Mexican border.

7. Complete the pair that incompleted the following.
i) 1929 - Economic depression
ii) 1911 -
A. A Republic was established in China.

8. Arrange the countries from East to West ?
A. Nigeria B. Japan C. China D. New Zealand
A. New Zealand, Japan, China, Nigeria

9. Choose the correct sentence
i) In 1959 elections were held in Nepal in 1959
ii) In 1959 the king of Nepal was Gnanendra.

A. The first elections were held in Nepal in 1959.

10. Expand INA

A. Indian National Army

11. Who give the slogan "Garibi Hatao" ?

A. Smt. Indira Gandhi

12. Find the odd one out from the following :
Poland, Hungary, East Germany, Spain.

A. Spain

SECTION - II

Note : 1. Answer all the questions.
2. Each question carries 2 Marks. 8 x 2 = 16

13.

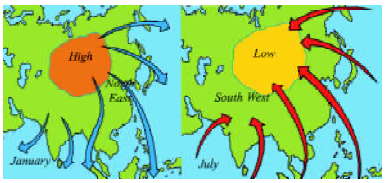

Answer the following question based on the given Map.
i. What is the main cause for low pressure belt ?
A. Sun vertical rays on tropic of cancer.
ii. What is the main cause for the high pressure belt?
A. Sun Oblique rays or Winter Season in Northern Hemisphere.

14. What are the main non-farm production activities taking place in your region?

A. Following is the list of non-farm production activities taking place in our region:

1. Dairy
2. Weaving
3. Pottery
4. Blacksmith
5. Carpentery
6. Basket making
7. Brick making
8. Transporting
9. Shop keeping
10. Hotels, Sweet stalls
11. Tailoring
12. Meeseva Centres.

15. Write two slogans on eradication of drought

A. 1. Catch and store every drop of water.
2. Rational use of water – saves future.
3. Grow green.
4. No rain - Much pain.

16. What is the reason for providing Jagananna Gorumudda in Government schools ?

A. a) Improving the attendance of the students to the Schools.
b) Providing nutritious food to the students.

17. How was it possible for a small country like Vietnam to stand up the mighty of USA?

A. 1. Vietnam people had a great nationalism and patriotism towards their nation.
2. USA underestimated the defensive power of Vietnamese.
3. USA underestimated the commitment of the lakhs of poor peasants.
4. These peasents inspired by nationalism and enthused by land reforms played the most crucial role in defeating the mightiest army in the world.

18. Write about May 4th Movement in China?

A. 1. On 4th May 1919, an angry demonstration was held in Beijing to protest against the decisions of the Versailles peace conference.
2. Despite being an ally of the victorious side led by Britain, China did not get back the territories seized from it by Japan.
3. The protest became a movement, called the " May Fourth Movement".
4. They called for driving out the foreigners, who were controlling the country's resources, to remove inequalities and reduce poverty.

19. Name the any 4 Chief Ministers of Andhra Pradesh from 1956 ?

A. Chief Ministers of Andhra Pradesh:

1. Neelam Sanjiva Reddy, 2. Damodaram Sanjeevaiah, 3.Kasu Brahmananda Reddy, 4. P.V. Narasimha Rao, 5. Jalagam Vengal Rao, 6. Marri Chenna Reddy, 7. Tanguturi Anjaiah, 8. Bhavanam Venktrami Reddy, 9. Kotla Vijaya Bhaskara Reddy, 10. N.T. Rama Rao, 11.Nadella Bhaskar Rao, 12. N. Janardhana Reddy, 13. Nara Chandra Babu Naidu, 14. Dr. Y.S. Rajasekhar Reddy, 15. K. Rosaiah, 16. N. Kiran Kumar Reddy, 17. Y.S. Jagan Mohan Reddy

20. Explain how RTI Act enriches the Democracy.

A. 1. Democracy itself means power to people.
2. This act ensures that governments are accountable to public in their every action.
3. This Act provides a powerful weapon to common man i.e. Right to question the government authorities.
4. This enables common man to monitor the functioning of government system.
5. This Act helps to improve transparency of government body and also helps in fighting with corruption and scams.
Ex: Social audit in MGNREGA , 2G Scam

SECTION - III

Note : 1. Answer all the questions.
2. Each question carries 4 Marks. 8 x 4 = 32

21. If the Himalayas would have not been in its present position how would be the climatic conditions of the Indian sub-continent?

A. 1. The Himalayas play a vey significant role in influencing the climatic conditions of India.
2. By virtue of their high altitude, length and direction, they effectively intercept the summer monsoons coming from the Bay of Bengal and Arabian sea and cause precipitation in the form of rain and snow.
3. The absense of Himalayas may tend to India to become Tropical desert, and no possiblility for Tropical monsoon type of climate.
4. Besides, they prevent the cold continental air masses of central Asia from entering into India.
5. Had there been no Himalayas, the whole of India would have been a desert in the absence of precipitation.

22. Why do you think parents accord less priority to girls education as compared to boys ?

A. 1. The main reason behind this is gender bias.
2. Parents believe that boy is their heir and spreads their clan.
3. As marriage institution provides for the girl to live with husband's family, her parents take less care about her education.
4. Well educated girl needed to be married off to still better educated suitor, an expensive affair.
5. Girls are engaged in homely works and taking care of their younger siblings, which obstructs their educational chances.
6. In rural areas girls are married off at early ages, which prevents their education.

23.

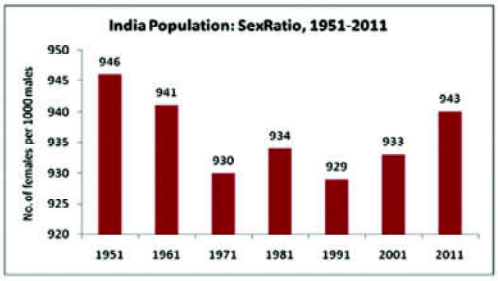

Observe the following graph and answer the questions.

i) What was the number of females per 1000 males in 1951?

A. It was 946.

ii) When was the sex ratio low ?

A. In 1991.

iii) When was the sex ratio high?

A. In 1951.

iv) How was the sex ratio from 1951-2011?

A. It was irregular.

24. What are the urbanization problems do you observe in your area / nearby urban area?

A. **Challenges of Urbanisation:**

1. Scarcity of space and housing problem
2. Increase of slum areas
3. Increase of air, water, soil pollution
4. Increase of traffic problem
5. Shortage of food items
6. Increase of sewage problem
7. Increase of Plastic waste
8. Pressure on environment

25.

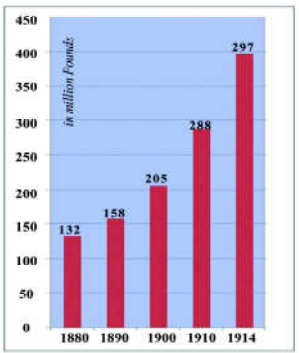

Study the bar diagram of the military expenditure by great powers and answer the given questions.

Military expenditure by great powers (Germany, Austria-Hungary, Great Britain, Russia, Italy and France 1880-1914 (source The Times Atlas of World History, London 1978)

i). What do you observe in the bar diagram?

A. The armamentation in the great powers from 1880 to 1914 had been increased.

ii). How many million pounds were spent on armamentation in 1914?

A. 397 million pounds were spent .

iii). What was the difference between the pounds spend on armamentation by great powers in 1880 and 1914 ?

A. 265 million pounds.

iv). What changes do you observe in the militery expenditure of the power blaks for the last 30 years?

A. There is a continuous increase in the military expenditure from the last three decades.

The number of Nueclear weapons are increased in the USSR and USA.

26.

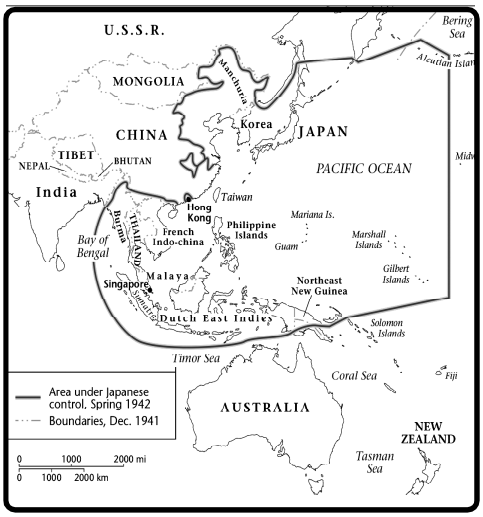

Observe the map and answer the following questions.

i). Which neighbouring country of India was occupied by Japan?

A. The neighbouring county of India that was occupied by Japan was Burma (Myanmar)

ii). Most of the area under control of Japan is a part of which Ocean?

A. Most of the area under the control of Japan is a part of Pacific Ocean.

iii). Which Chinese region was under control of Japan?

A. Manchuria was the Chinese region that was under the control of Japan.

iv). Was Mongolia under the control of Japan in 1942?

A. No. It was not under the control of Japan in 1942.

27. Make list of various reasons for partition of the country?

A. There were several reasons for the partition of India.

1. The policy of divide and rule by the British were responsible for it.
2. Congress could not give assurance to the Muslims.
3. Different ideologies between the Muslims and the Congress leaders.

4. The Muslim League was successful to get mass support and sloly became the voice of Muslims.
5. The Muslim League convinced the Muslims about the benefits of the partition.
6. Muslim league declared direct action day on 16th August 1946, riots broke in Kolkata.
7. Finally the Viceroy Mount Batten declared the partition of India on 14th August 1947.

28. **Read the given data to answer the questions.**

Governing Parties (National Front 1989-90)	Governing Parties (United Front 1996-98)	Governing Parties (National Democratic Allance 1998-2004)
JD; DMK; AGP; TDP; Jammu & Kashmir National Conference (JKNC)	**JKNC; TDP; TMC; CPI; AGP DMK; MGP; Samajwadi**	**JDU; SAD; AIADMK; JKNC; Trinamool Congress Party Biju Janatha Dal; Siva Sena;**
Supporting Parties	**Supporting Parties**	**Supporting Parties**
CPM; CPI; BJP;	**CPM**	**TDP**

i) Which were the parties that participated in the governments of the National Front and United Front and supported the government from the outside ?

A) The parties that participated in the government of the National Front and United Front and supported the government from the outside are

(i) National Front supporting parties are C.P.M., C.P.I and B.J.P.

(ii) United Front supporting party is C.P.M

ii) Mention the name of the party that participated in the above three governments ?

A) The name of the party that participated in the above three governments is Jammu and Kashmir National Conference. (JKNC)

iii) Which Coalition government in 1996 formed the government ?

A) United Front.

iv) Name the Coalition Governments mentioned in the above table ?

A) National Front, United Front and NDA Governments.

SECTION - IV

Note : 1. Answer all the questions.
2. Each question carries 8 Marks. 5 x 8 = 40

29. Describe India's climate controls.

A. The factors that affect climate are called climatic controls. These include:

1 . Latitude.
2. Land – Water relationship
3. Relief
4. Upper Circulation.

1. Latitude :

a. Intensity of temperature depends on the latitude. It is more intense in lower latitudes than at higher latitudes.

b. In India, the Southern part lies in the tropical zone, closer to the equators; it has higher average temperature than the northern part.

2. **Land – Water relationship :**
   a. The water bodies absorb and losses heat more slowly than land
   b. Due to this the formation of land and sea breezes influence the climate of coastal region.
3. **Relief:**
   a. Relief or altitude of a region influences the climate of the area.
   b. Several hill stations have cool climate even during summer months.
   Eg. Simla, Nainital, Mussorie, Kodaikanal.
4. **Upper air circulation :**
   a. The high velocity of Upper air movements is known as " Jet Streams".
   b. This jet stream causes the neighboring atmosphere to cool.

(OR)

Why did the people of Jalsindhi village refuse to move out of the village?

A. 1) The people of Jalsindhi village had lived there for generations
2) Their ancestors cleared the forest, worshipped gods, improved the soil, domesticated animals and settled villages.
3) By growing crops, they eat and sell only the excess for clothes.
4) They had attachment with the environment and nature.
5) The forest is their money lender and banker.
6) They built their houses using bamboo and teak.
7) If they migrate to another place they will face many problems in new habitation..
8) They wanted to live in the belly of the Narmada River only.

30. Do you think migrants are trouble makers/ trouble shooters in their destinations? Comment on it ?

A. 1. Yes, I think migrants are trouble makers.
2. Basically no migrant wants to be a trouble maker or trouble shooter.
3. In longer course, the migrants challenge locals in every field – in jobs, in nativity.
4. The locals feel insecurity as they face severe competition from migrants in jobs.
5. Thus, though not in the beginning, by passing of time, the migrants are considered trouble makers and trouble shooters as they begin fighting for their identity.
6. The migrants may question for proper facilities in the long course.
7. The migrants from Bangladesh into Assam, the Tamil militants in Srilanka posed troubles.
8. Some migrants who have come from North India (Bihar, Up) engage in robbery and murders for money.

(OR)

"The impact of globalization has not been uniform." Write your opinion on it ?

A. Globalisation : - Globalisation means intigration/ Unification of dometic economies to world wide markets by interaction and interdependence.

Positive :

1. In the past fifteen years, globalization of the Indian economy has come a long way.
2. Globalization posed greater competition among producers. Both local and foreign producers has been of advantage to consumers particularly the well off sections in the urban areas.
3. There are greater choice before these consumer who now enjoy improved quality and lower prices for several products.

4. As a result, these people today enjoy much higher standards of living than was possible earlier.
5. In this way globalization has benefited well off consumers and also producers with skill, education and wealth.

Nagitive :

1. On the other hand many small producers have suffered as a result of the globalization.
2. It has failed to solve the problem of poverty.
3. Globalization and the pressure of competition have substantially changed the lives of the workers. Faced with growing competition, most employers these days prefer to employ workers, 'flexibly'.
4. This means that workers jobs are no longer secure.
5. Globalization has widened the gap between the rich and the poor.

31. . Prepare a few slogans on the prevention of wars and promotion of peace.

A. 1. War develops hatred. Peace unites world.
2. Say No to War : Welcome peace every where.
3. Peace is a journey of a thousand miles and it must be taken one step at a time.
4. Those who are at war with others are not at peace with themselves.
5. War is neither glamorous nor attractive. It is monstrous.
6. Destroy all weapons. Remember we are all humans.
7. War kills people - Peace built people.
8. War is expensive - Peace is priceless
9. War wins land - Peace wins people.
10. Peace is caring - War is dispairing.

(OR)

What are the different roles done by United Nations in order to build peace in the world?

A. Introduction : United nations organization was established on 24th October – 1945, to establish Pearce among the different nations of the world. UNO works on the issues of establishing peace, social – economic justice etc.,

UNO adopts the policies of peaceful negotiations, mutual understanding of countries on disputes diplomatic, intervening of such issues etc.

The role of U.N.O. in preserving world peace :

1. The United Nations Organization plays a very positive role in avoiding quarrel and near wars and thus helped in preserving peace.
2. **Indonesian Independence :** It succeeded in attaining independence to Indonesia from the Dutch.
3. **Palestine Problem :** It solved the dispute in Palestine between Arabs and Jews and created separate state of Israel for Jews.
4. **Korean Problem :** It stopped the aggression of North Korea over South korea by military action.
5. **Suez Canal crisis:** It succeeded in averting war between England and Egypt over Suez Canal crisis.
6. **Kashmir Problem :** When Pakistan restored to aggression over Kashmir, it intervened and tried to avert the war between India and Pakistan.
7. **Cyprus Issue :** It helped to Cyprus to avert a conflict between Greeks and Turks.

8. **Liberation of Namibia :** It also helped Namibia in getting liberated in 1989 and Namibia became its member.
9. **C.T.B.T :** The Comprehensive Test Ban Treaty was signed in 1995 is also its achievement.
10. **Liberation of Congo :** It helped Congo to get liberation from Belgium.
11. **Liberation of Kuwait :** It helped to Kuwait to liberate from Iraq.

32. Write a short note on various causes of two World Wars. Do you think any of these features are prevalent even today in countries around the world? How?

A. There might be some differences in situations, circumstances and immediate provocations but there are some similar causes for both the two World Wars.

Common Causes for the Two World wars :-

1. **Aggressive Nationalism :**
   a) It is the feelings of the people of one country proud of their race and wanted to establish their supremacy over the world.
   b) Due to this, the Germans and Italians developed pride. Nazism in Germany, Facism in Italy were used in destructive mode.
   c) The aggressive Nationalism led to the formation of power blocks.
2. **Imperialism :**
   a) As industrial capital developed and accumulated, the European nations and their functional institutions look for safe investment opportunities in colonies.
   b) The race for establishing colonies by new industrial powers led to red vision of colonies and created much stress often leading to wars.
   c) These imperialist clashes brought about the world wars.
3. **Secret alliances :**
   a) The secret alliances also played a vital role in the two world wars.
   b) Bismark made 'Triple Alliance' with Austria and Italy in 1882.
   c) Russia, France and Britain formed the Triple Entente in 1907.
   d) Both these alliances were jealous and suspicious of one another.
4. **Militarism:**
   a) Each Country built massive standing armies and competed with each other in increasing armaments and built a mindset among the people to support wars.
   b) In order to take revenge of humiliation meted out in the Versailles treaty, Germany began to build her military.
   c) In order to save themselves from the future danger from Germany, every other country started improving military strength.

   Some of causes are prevalent even today. Some factors like Imperialism, Militarism, Capitalism, Nationalism exists among nations like USA, Pakistan, China, Iraq, Russia etc. which are posing a constant threat of outbreak of another major war similar to World Wars.

(OR)

Democracies have been identified as most prominent political system across the world. Do you think it has been able to take care of all expectations of people? Based on the examples cited in 21st chapter write a short note on' democracy and social movements'.

A) 1. Though Democracy is so far the best form of government throughout the world, it has some major shortcomings as well.
2. They form the basic reason for the social movement, anywhere in the world. Any other kind of governments, like that of monarchism, has only brought out revolutions.
3. It could be observed that though Democracy is considered as the govenment of the people, it often fails to address the worries of the all the communities.

Example :- a) Compensation of natural calamities
b) Agitation against Kudankulam Nuclear plant

4. At the same time it gives the people with the basic right to bring their concerns to the notice of the government, so that it shall be considered.
Ex : Formation of Telangana state. Demand for construction of Polavaram.
5. Sardar sarovar Project is constructed by Government only though many agitations against it from tribal and other people.
6. Civil right movements in USA was done against democratic government polices.
7. That means there are some issues even un addressable in democratic government, as there are certain limitations in functioning.

33. **A.**

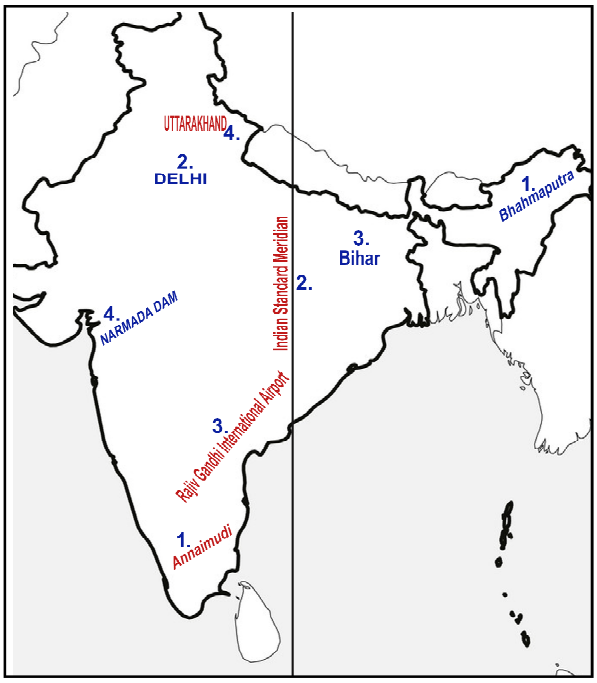

B.

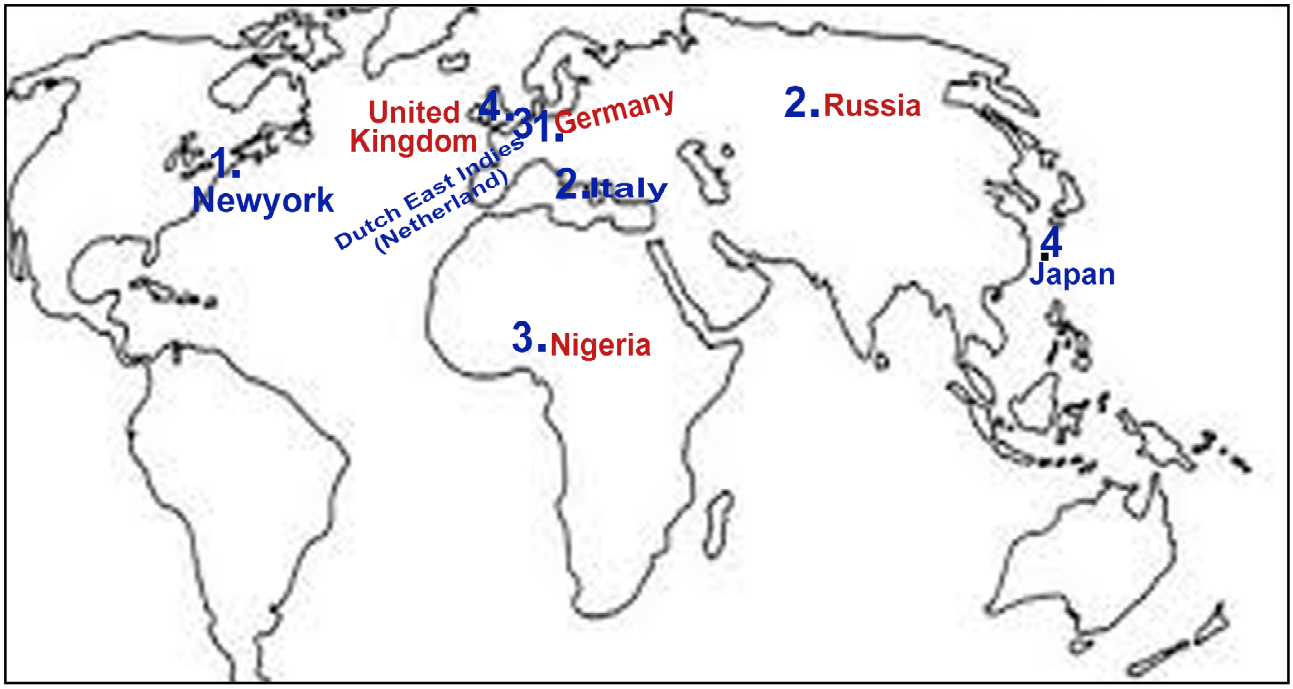

This Question Paper and Answers Prepared by ***Sri*** **Madithati Narasimha Reddy,**
Headmaster, Z.P.HIGH SCHOOL., SAMBEPALLI, YSR Dt. Cell : 9440246825